朱静 小洲 设计

幼儿数学

逻辑推理

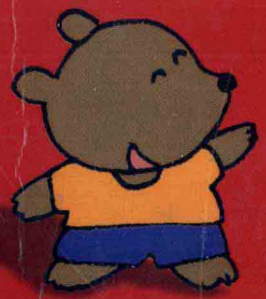

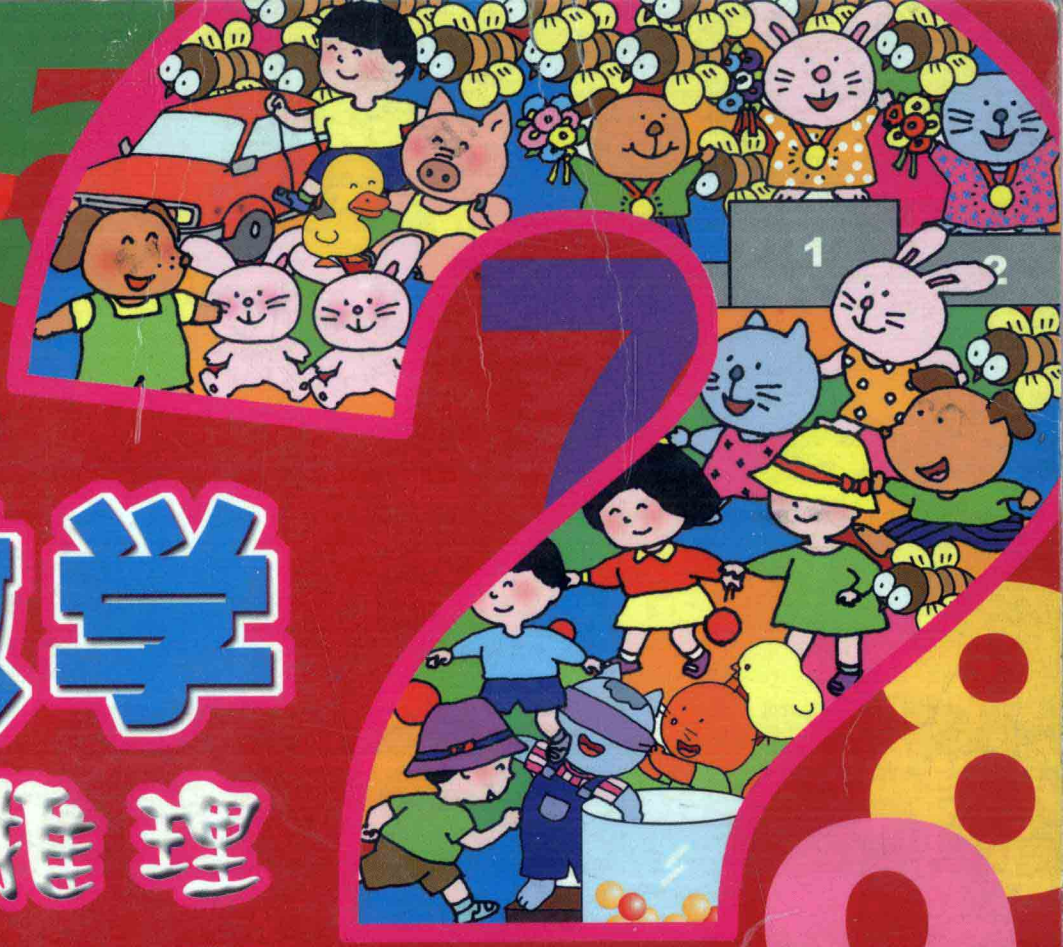

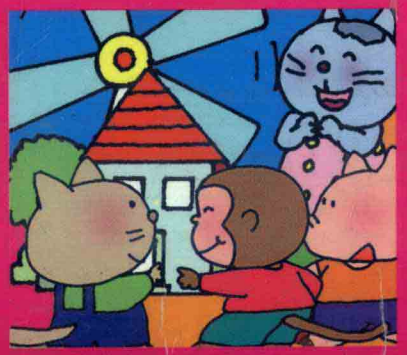

上海教育出版社

G619.4/19

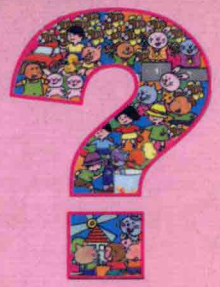

朱　静　小　洲　设计
蔡　宏　画

封面设计：王　慧
文字编辑：陈苗海
美术编辑：王　慧

ISBN 7-5320-8625-9

9 787532 086252 >

幼儿数学（逻辑推理）
朱静　小洲设计　丁纯一画
上海世纪出版集团
上海教育出版社　出版发行
（上海永福路 123 号　　邮政编码：200031）
各地新华书店经销　　上海精英彩色印务有限公司印刷
易文网：www.ewen.cc
开本 787×1092　1/16　印张 2
2003 年 1 月第 1 版　　2003 年 1 月第 1 次印刷
ISBN 7-5320-8625-9/G·8614　定价：5.00 元

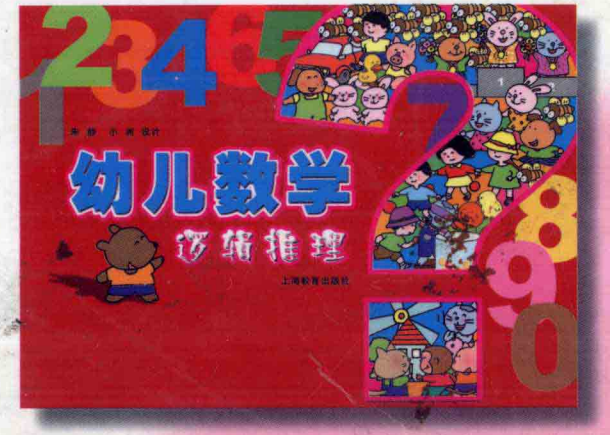

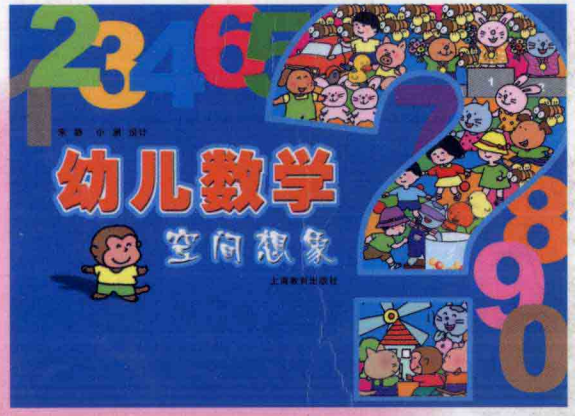

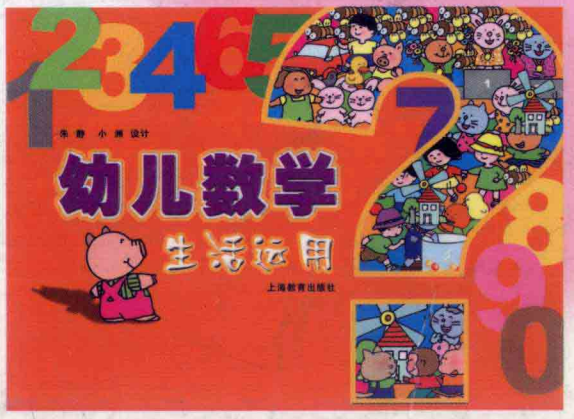

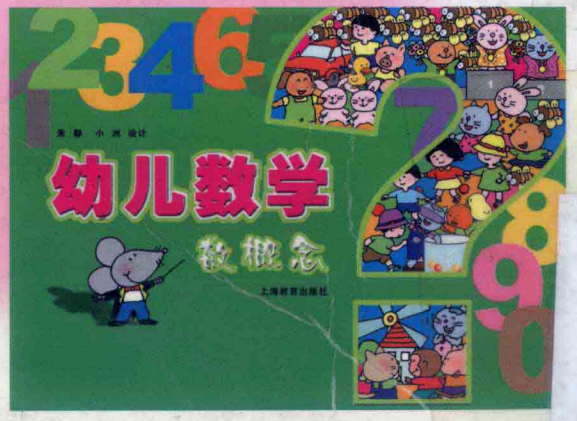

找关系

G613.4/19

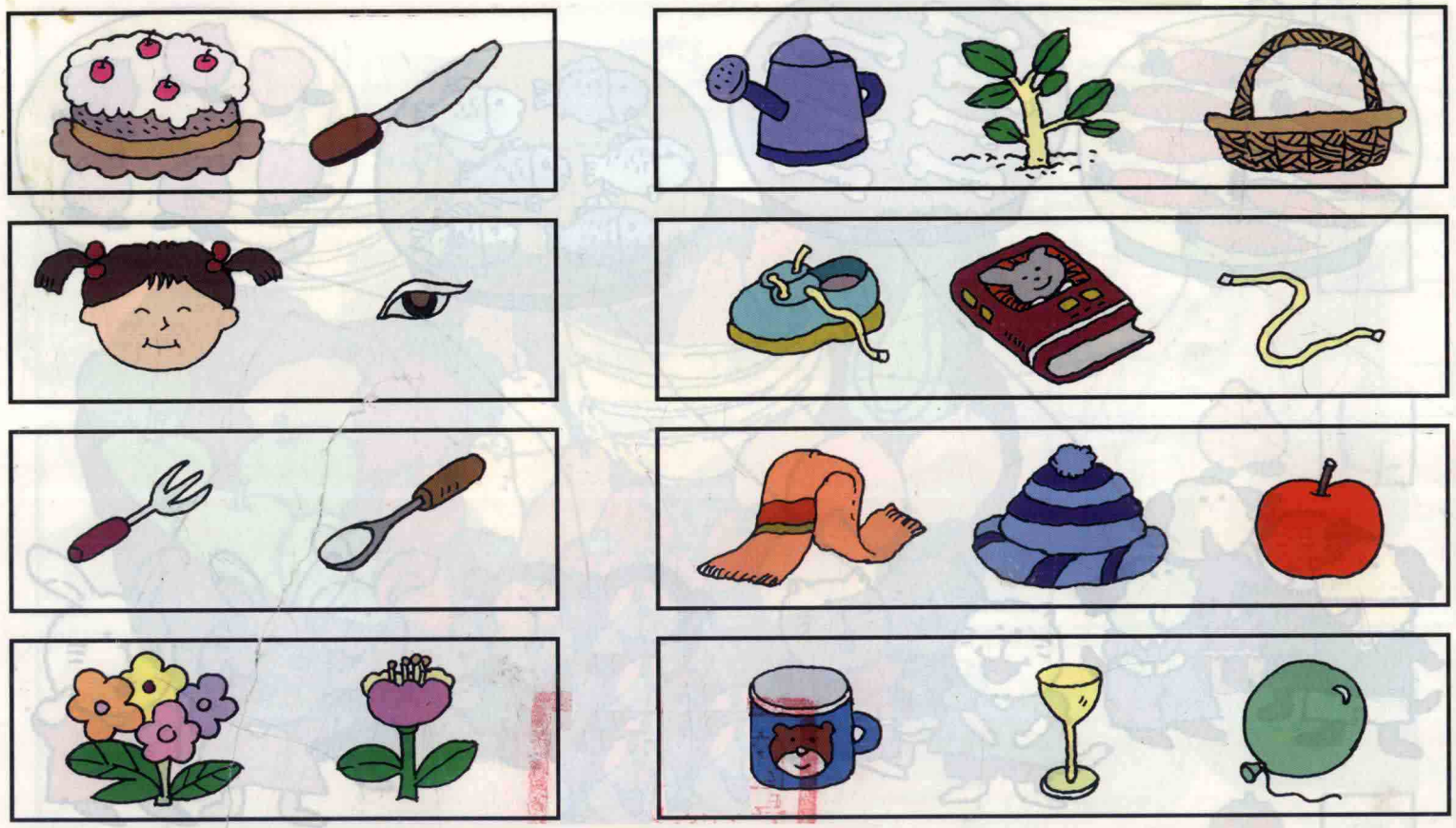

想一想左图中两个图案之间有什么关系，将同排右图中有类似关系两个的图案圈出来。

分一分

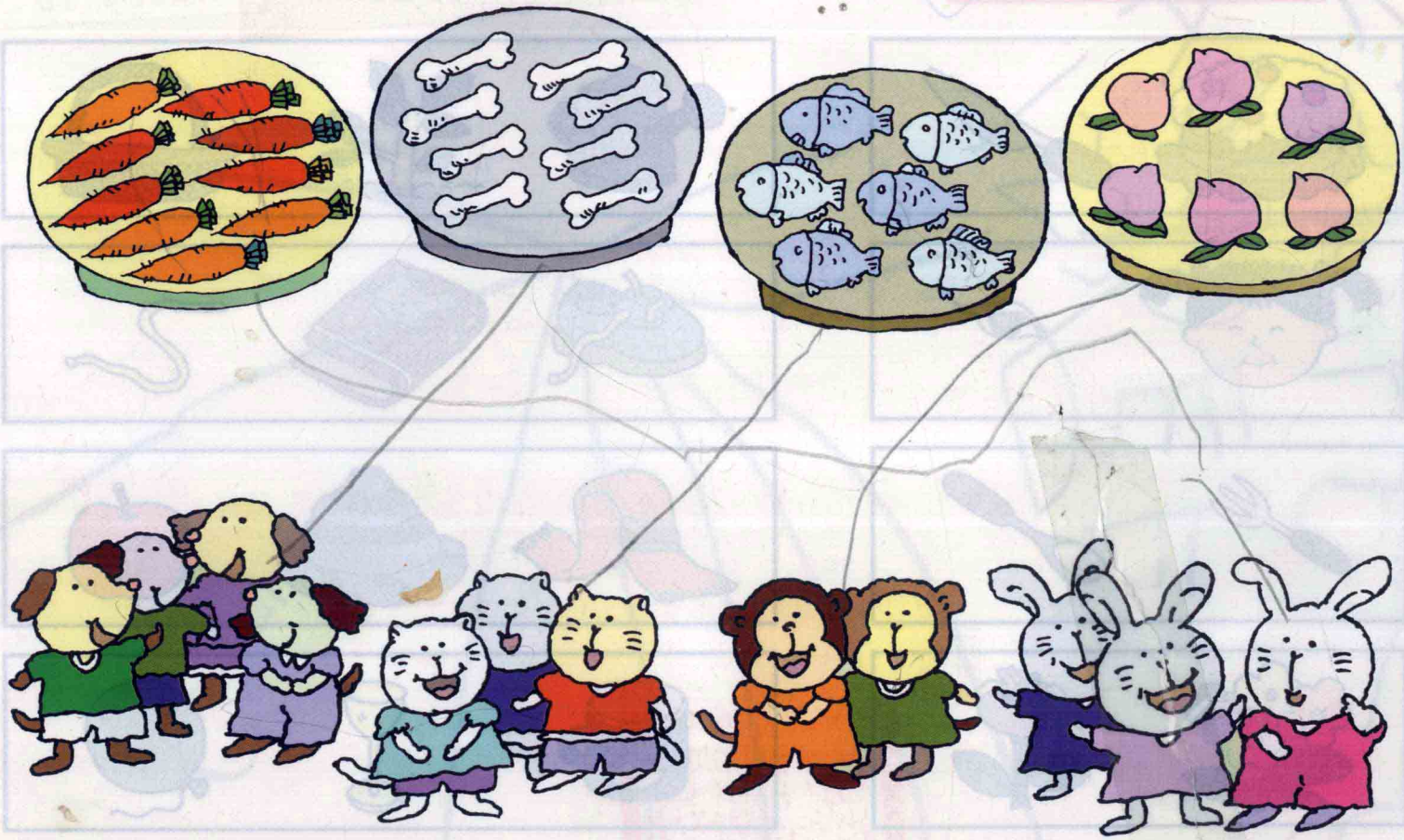

谁爱吃什么，用线连一连。每只动物可以分到几份食物，圈圈分分。

水果篮

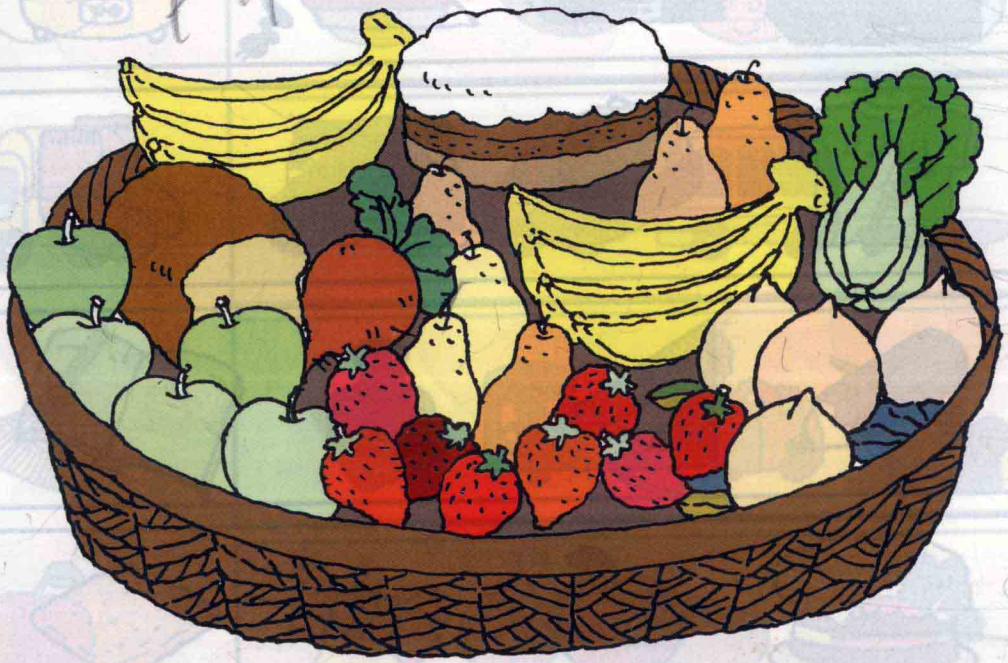

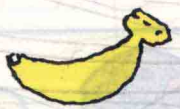

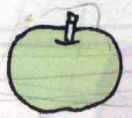

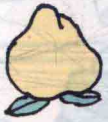

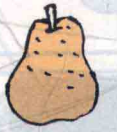

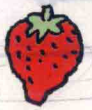

这篮水果里混入了什么？用“\”表示去掉。数数每种水果有几个，把数字写在“□”里。

找同类

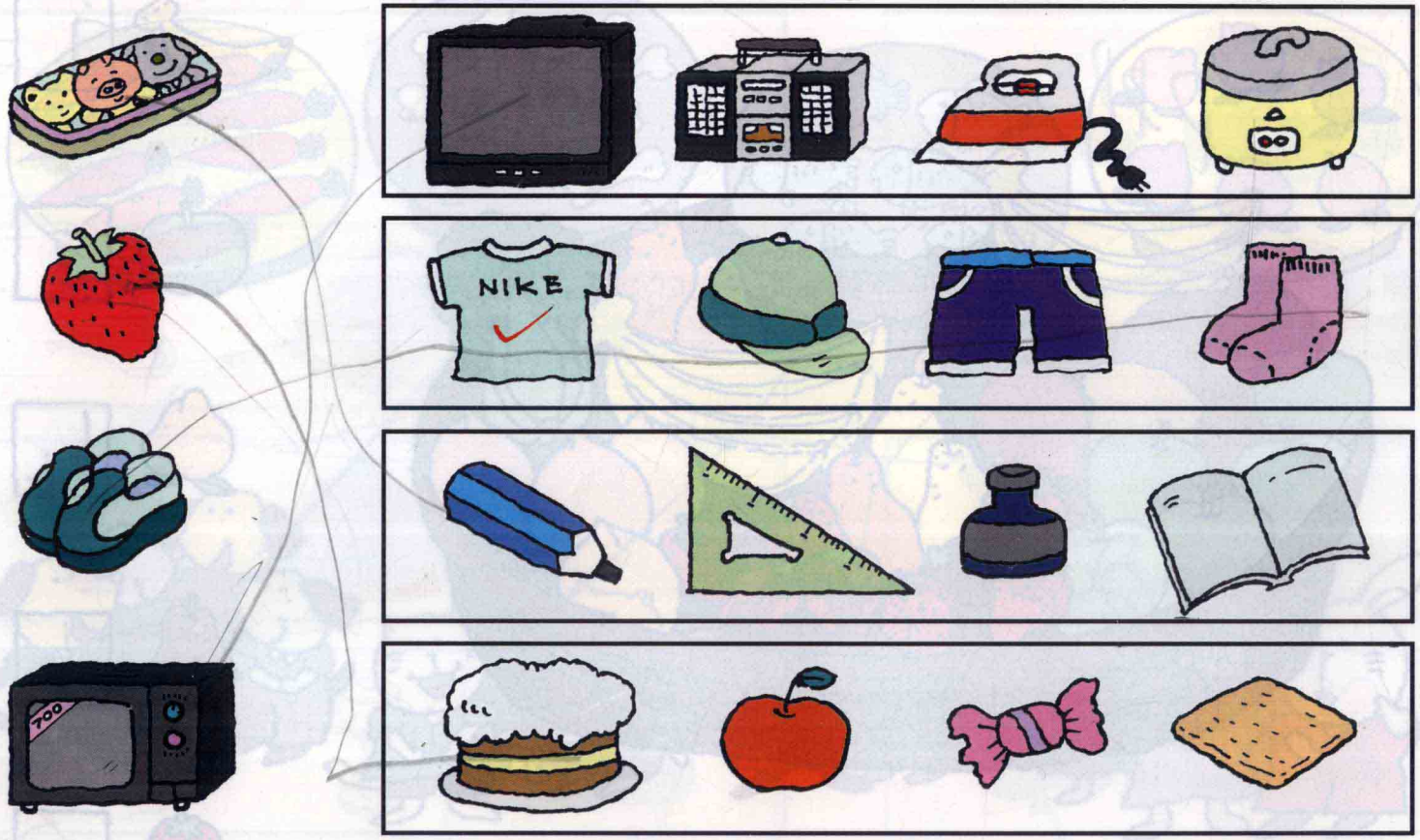

左边的东西属于右边哪一类？用连线的方法归类。

找不同

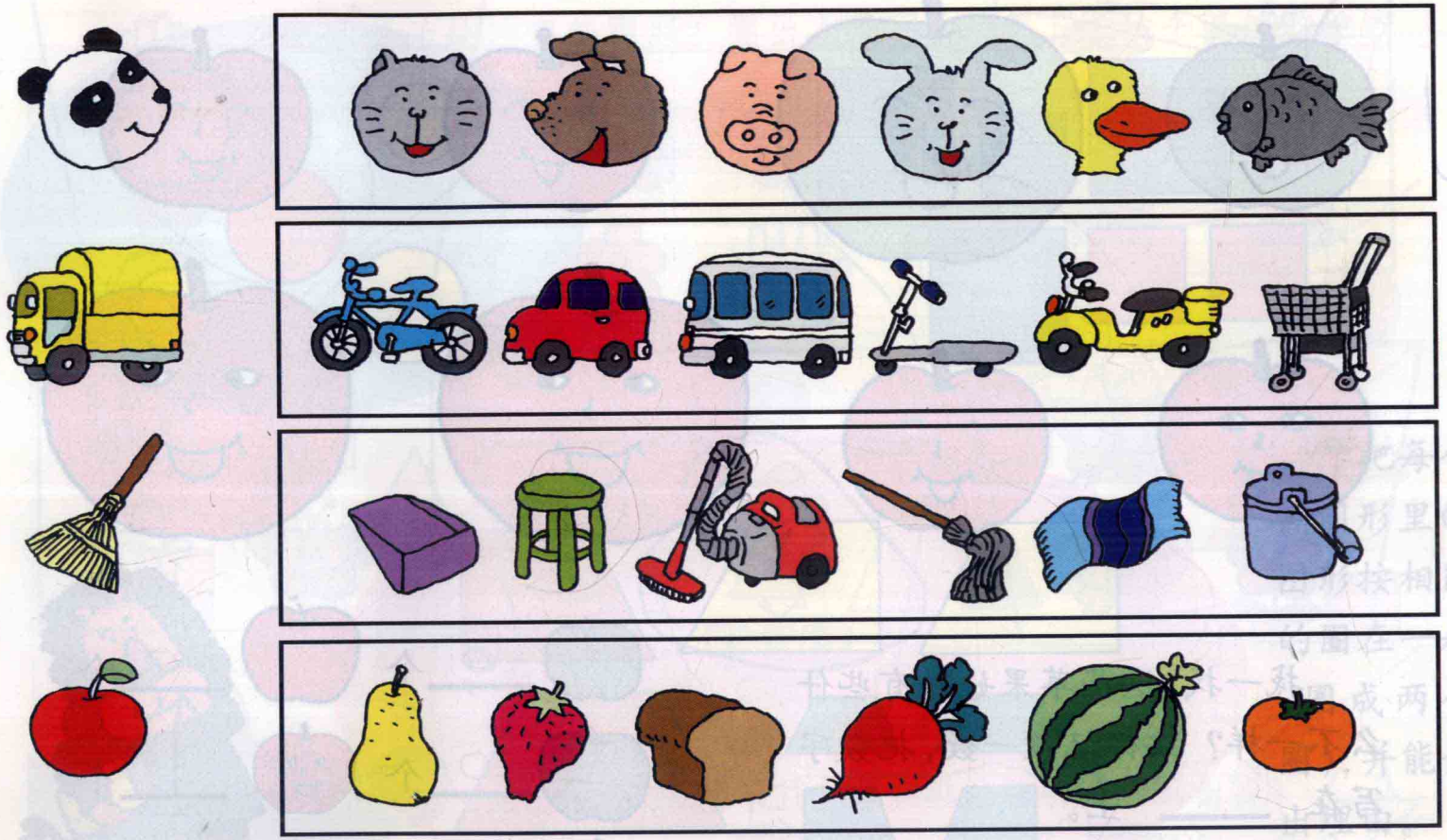

右边每排中勾出与左边不同类的。

苹果娃娃

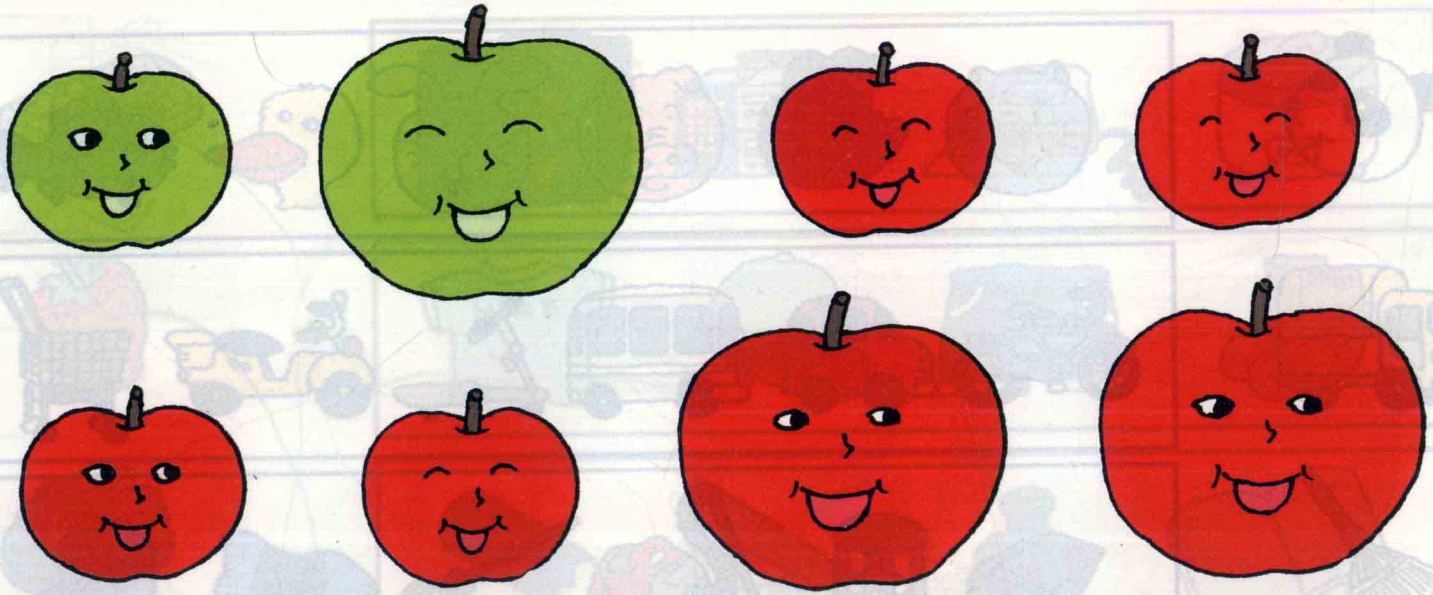

找一找，这些苹果娃娃有些什么不一样？按标记数一数，把数字写在 _____ 上。

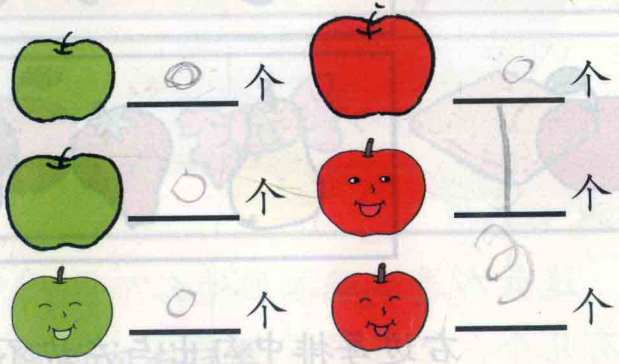

圈一圈

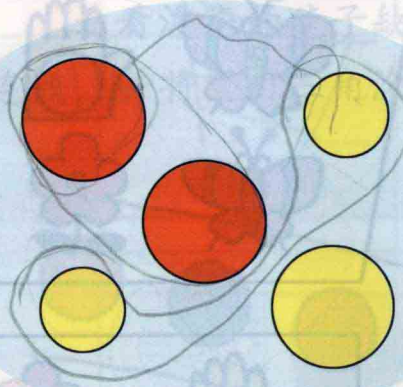

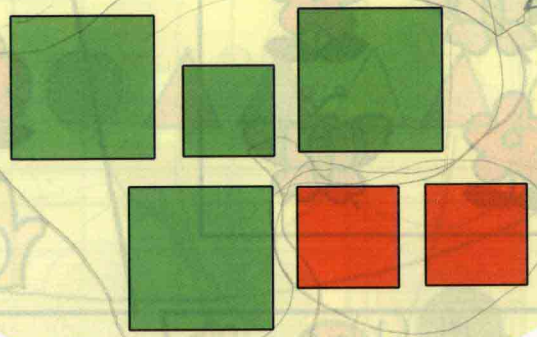

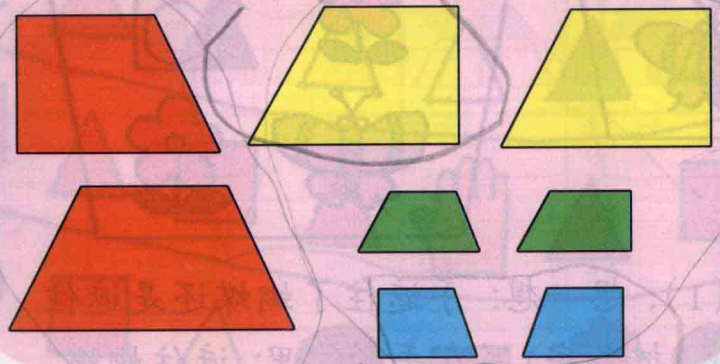

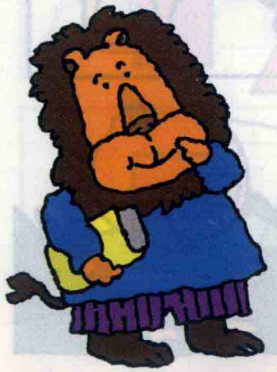

把每个椭圆形里的图形按相同的圈在一起（圈成两个圈），并能说出理由。

遮住了谁

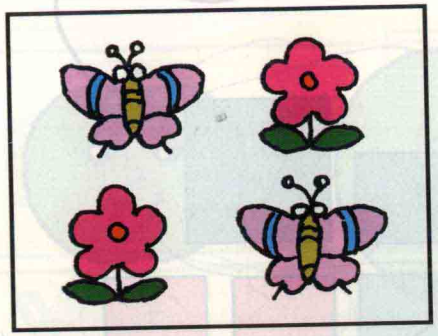

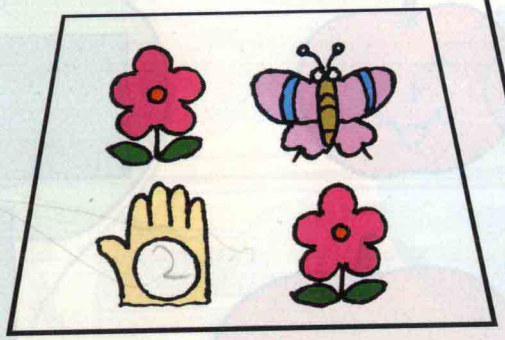

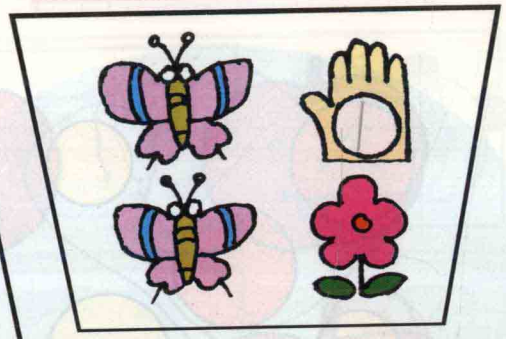

图（1）

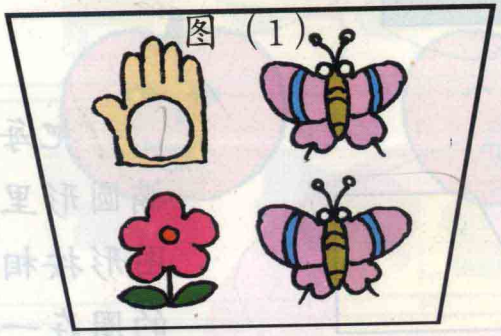

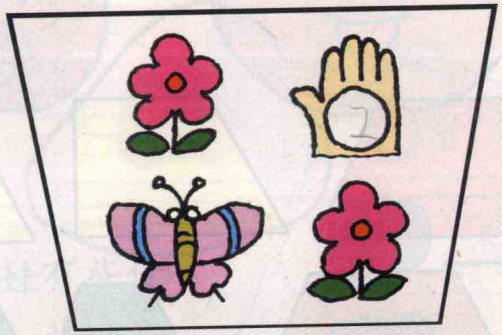

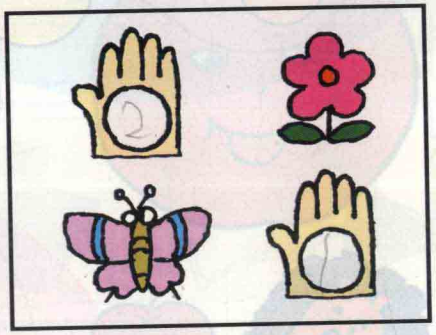

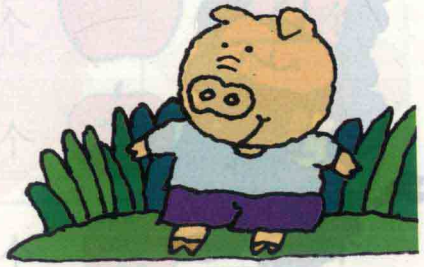

看看图（1），想一想：手遮住了蝴蝶还是遮住了花？遮住花，把数字1写在手的○里；遮住蝴蝶，把数字2写在手的○里。

漂亮的毯子

看看漂亮的毯子缺掉哪些图形？圈出上面图形，与下图被手遮掉的地方连线，并将空白三角涂色。

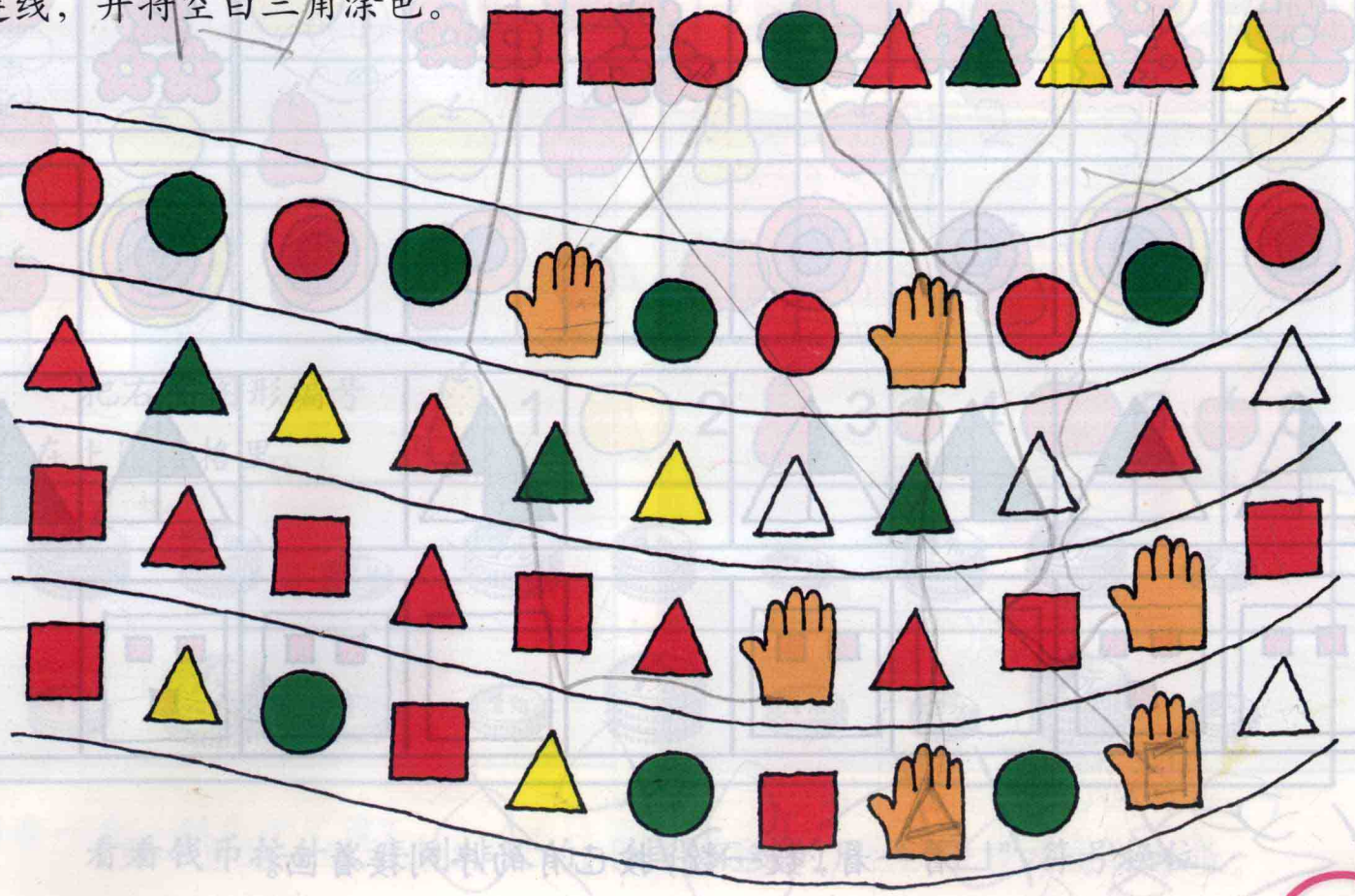

接着画

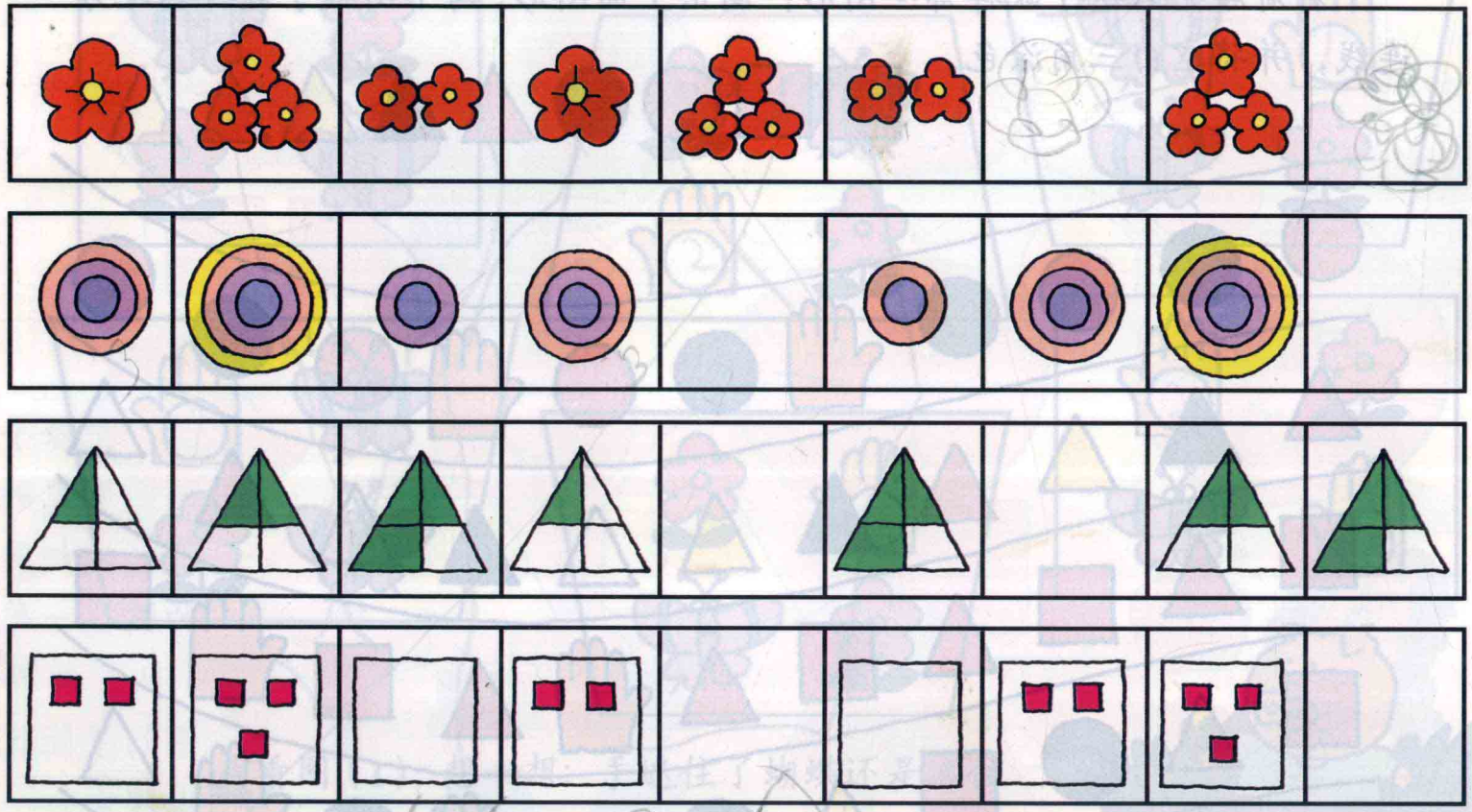

看一看，数一数，按已有的序列接着画。

画画改改

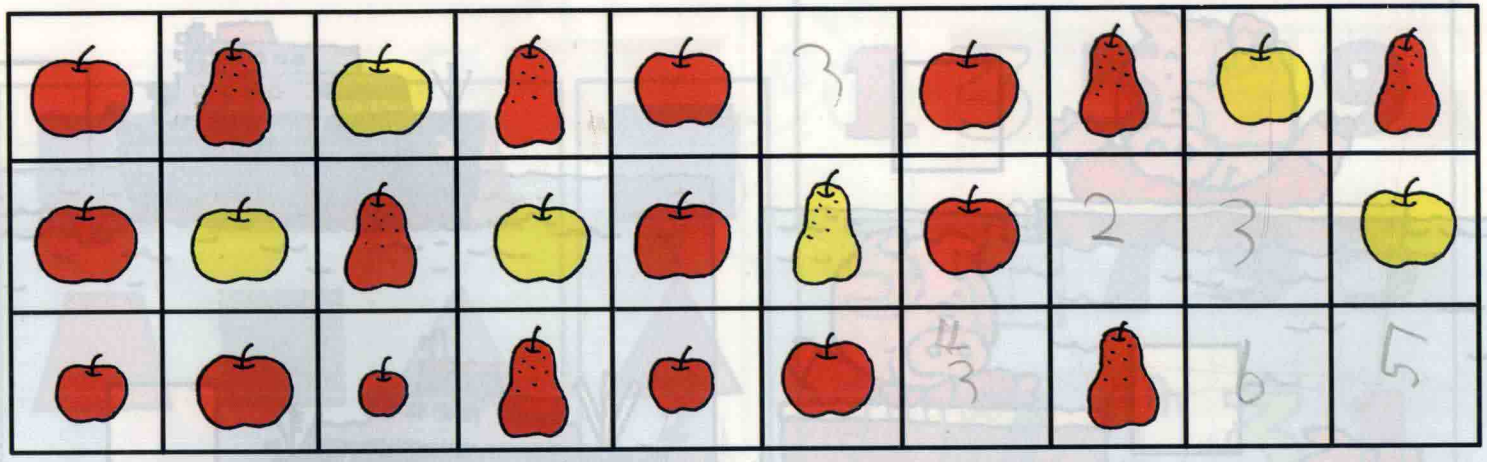

把右图图形编号写在上图空格里。

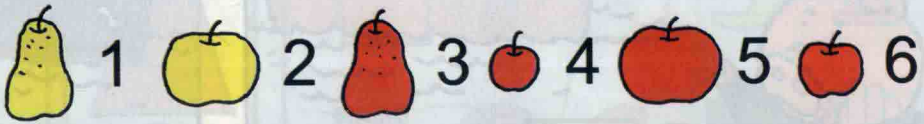

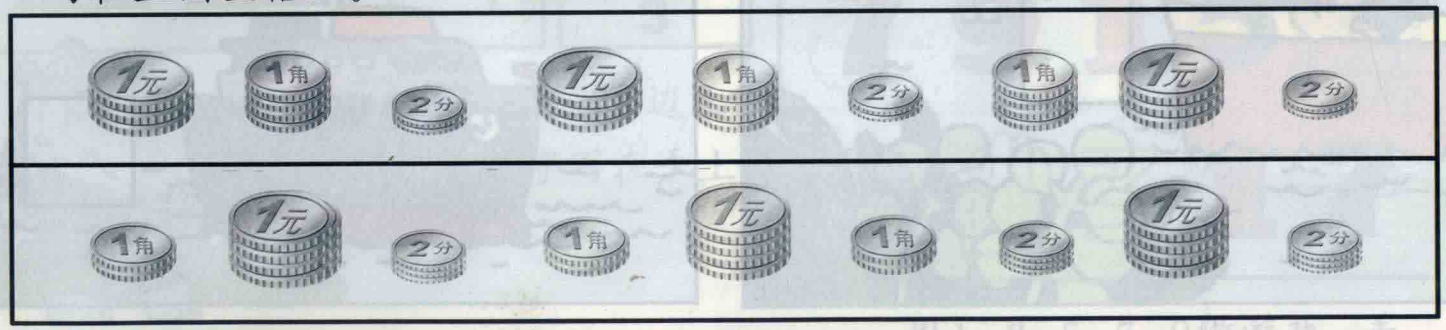

看看钱币按什么序列排队的，排得不对的用“⊓⊔”符号换位。

比轻重

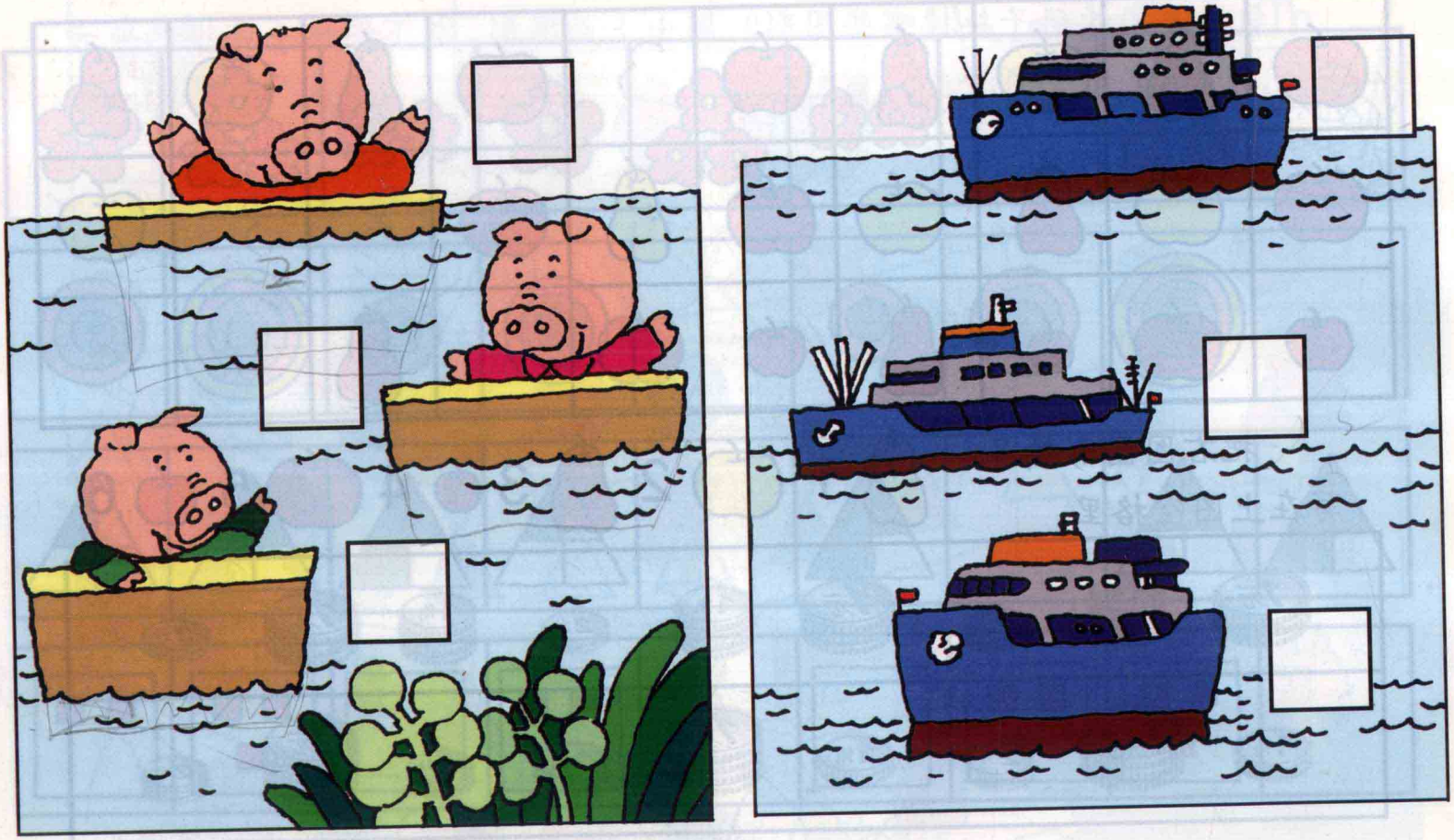

谁轻谁重？好好想想。在方框里用1、2、3表示轻、较重和重。

少了谁？

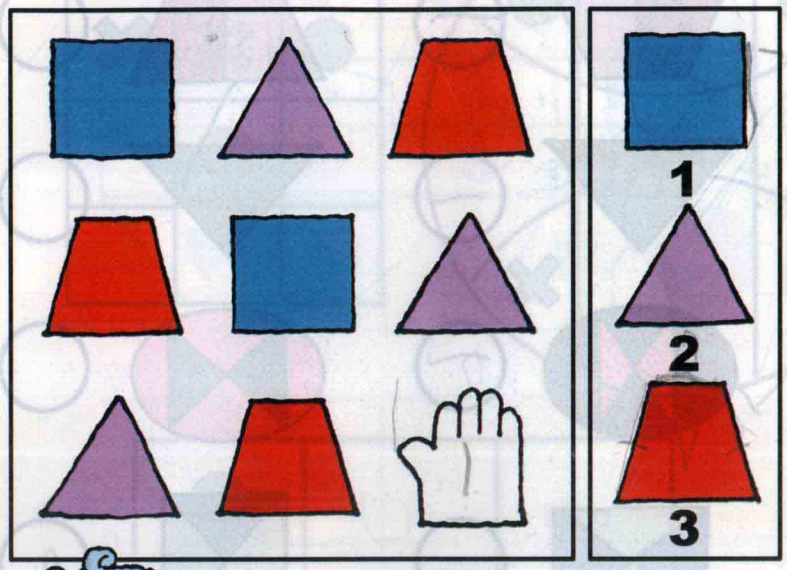

手遮处应是右边几号图形？把数字写在手上。

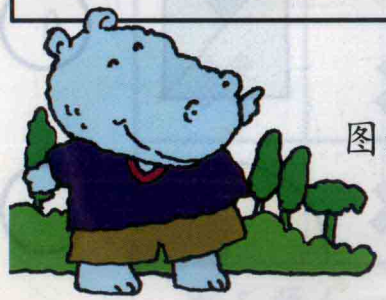

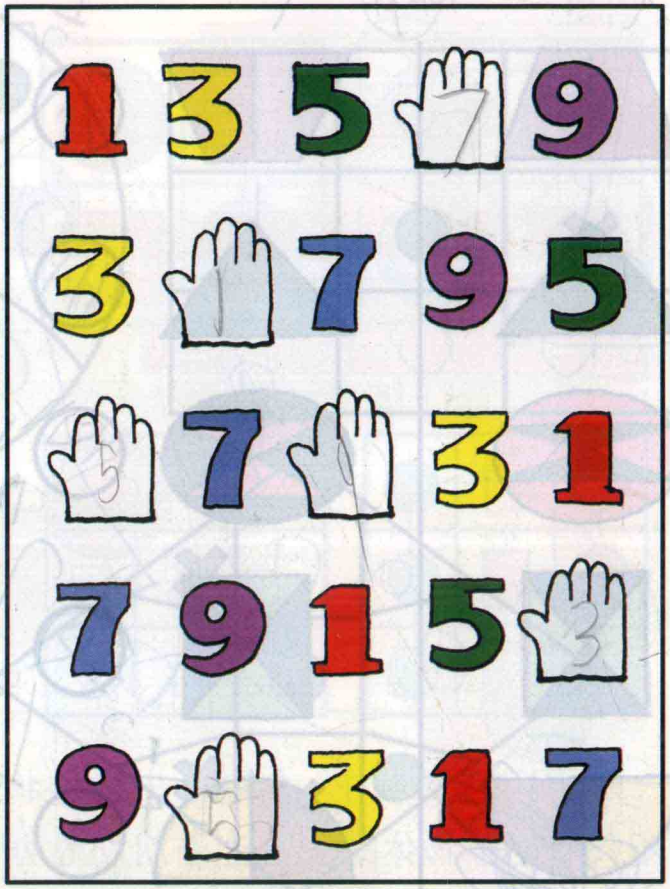

仔细看一看，到底少了谁？

用1、3、5、7、9做游戏，手遮去了几？把数字写在手上。

找相反

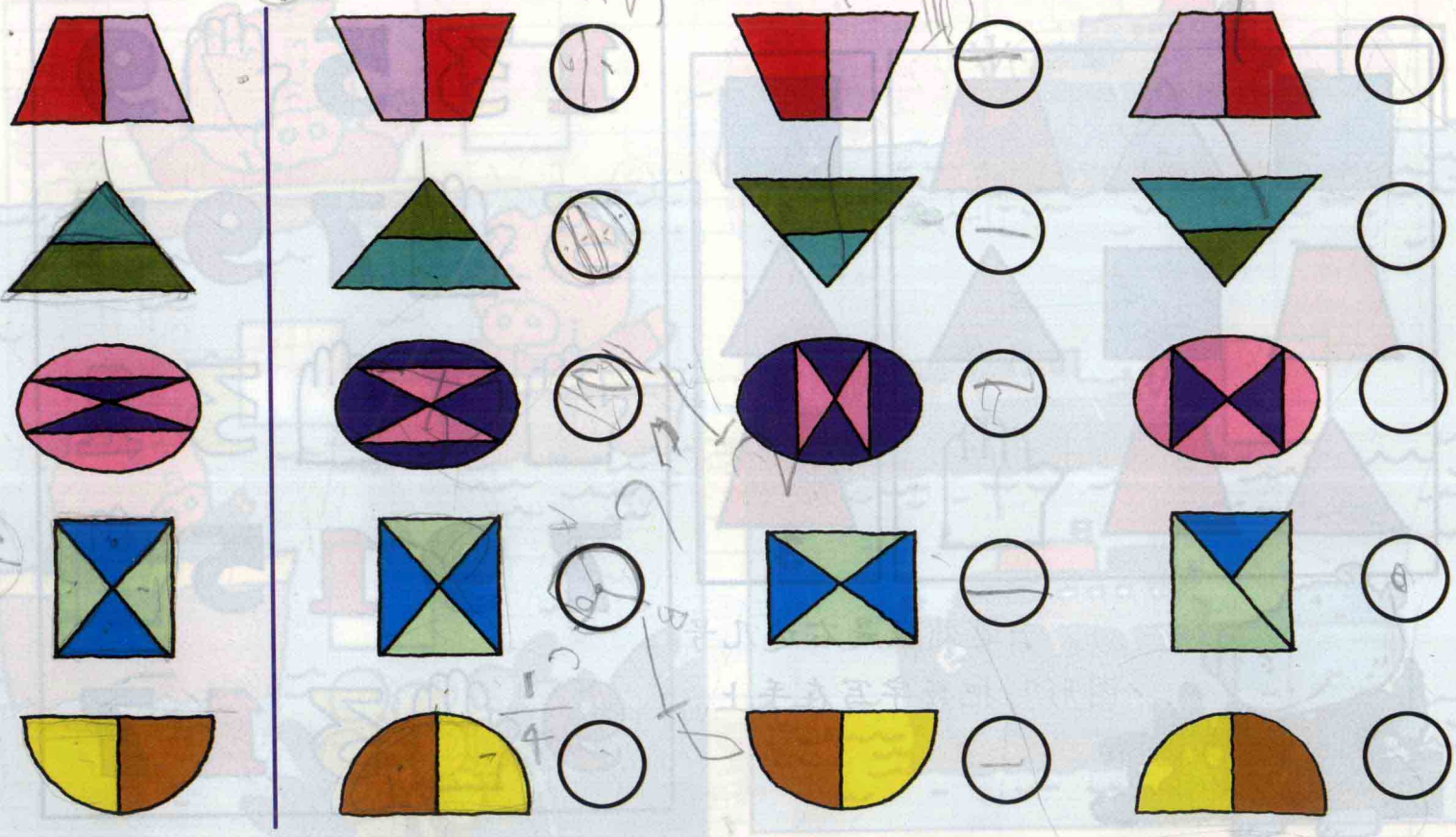

在右边的几个图形中找出与左边图形相反的一个，在图右的圈里涂色。

原书缺页

试读结束：需要全本请在线购买： www.ertongbook.com