学前教育辅助丛书

YOU ER

会数123

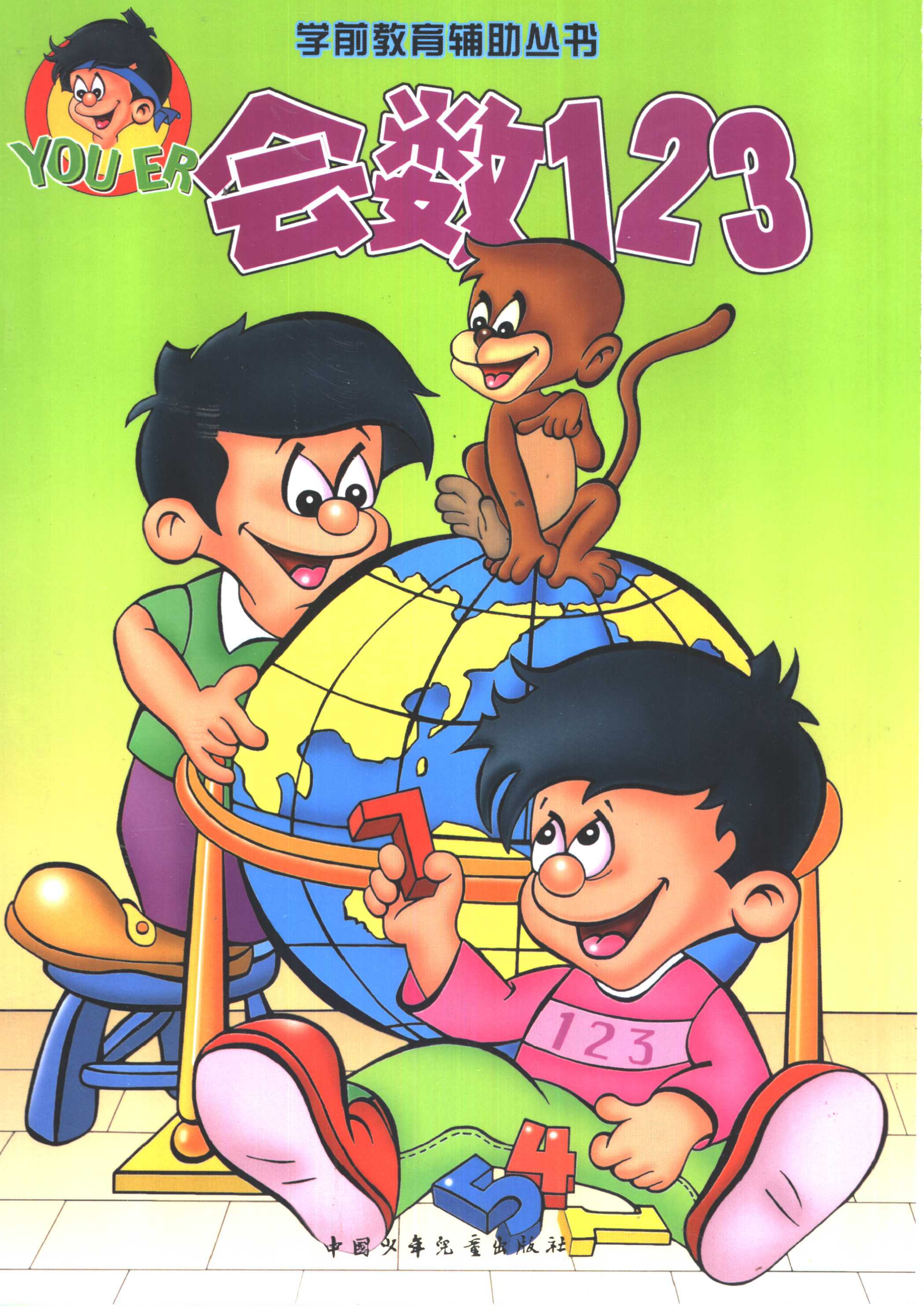

中国少年儿童出版社

学前教育辅助丛书

会数123

HUI SHU YI ER SAN

编著:华谊

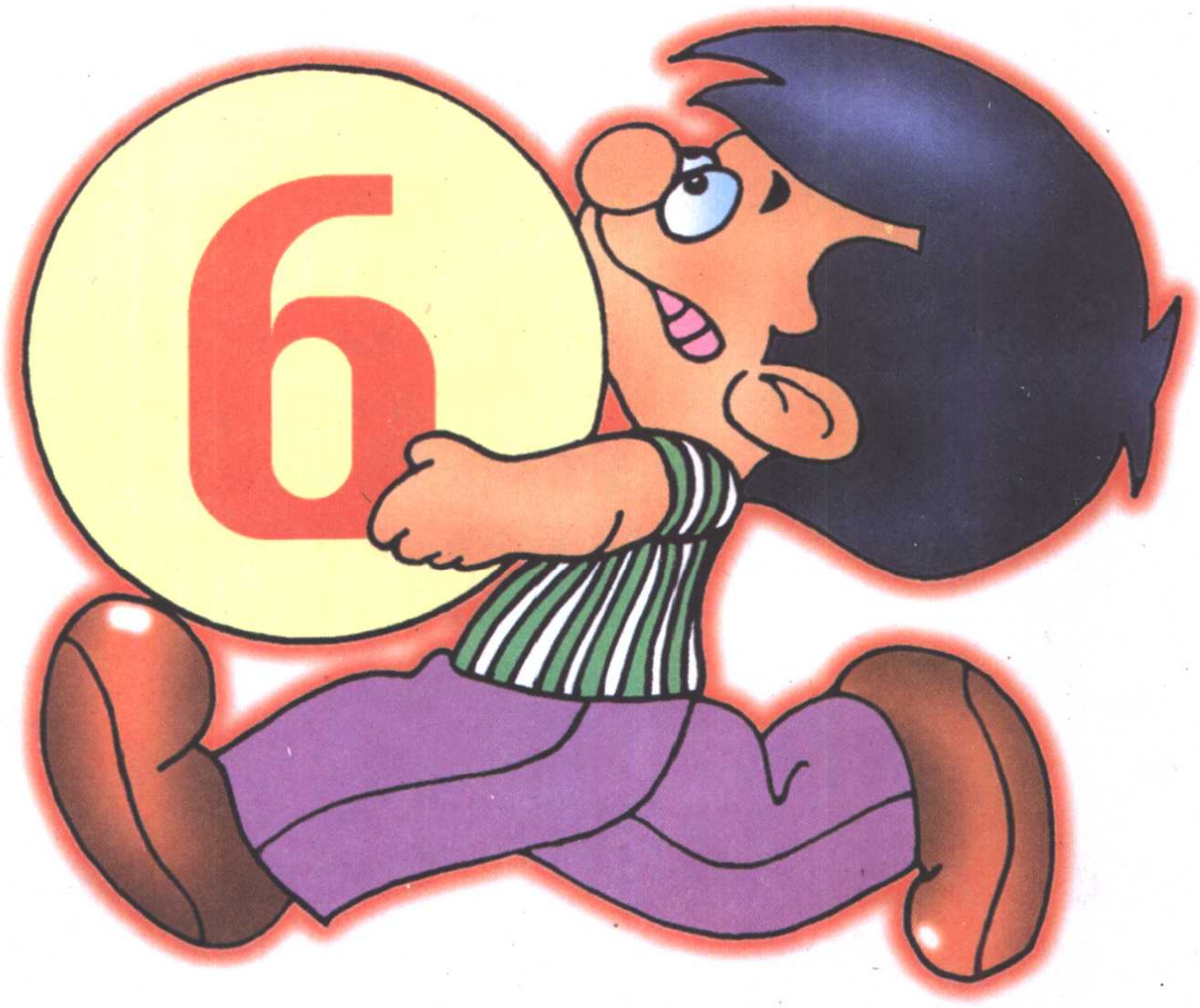

中國少年兒童出版社

HUI SHU 1 2 3

出版发行：中国少年儿童出版社
出 版 人：

作　　者：华　谊　　插图：吕洪涛　张纯　　封面设计：张　纯
责任编辑：赵海力　　责任印务：李建国

社址：北京东四十二条21号　　邮政编码：100708
电话：086-010-64032266　　传　　真：086-010-64012262
24小时销售咨询服务热线：086-010-84037667

印刷：中国青年出版社印刷厂　　经销：新华书店

开本：787 × 1092　1/16　　印张：4
2001年3月北京第1版　　2001年3月北京第1次印刷
印数：1-20000

ISBN 7-5007-5633-X/G · 4425　　定价：9.60元

图书若有印装问题，请随时向本社出版科退换。
版权所有，侵权必究。

学前辅助丛书

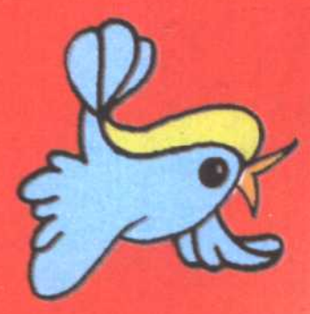

幼儿学前教育是儿童教育中的重要阶段，对孩子以后的智力发育及各种能力的培养有着不容忽视的作用。《学前教育辅助丛书》就是依据幼儿的发育成长特点，以儿童日常生活中熟悉的形象为引导，用各种有趣的图画来讲述最基本的知识和概念。

本套丛书中的《想想比比》、《数字游戏》、《会数 123》，结合了孩子们在实际生活中接触的现象，教他们学习数字的概念、数字的组合与分解、数量与数字的关系、数量的多少和大小，正确指出物品的排列顺序，培养儿童正确计数的能力。《识字与写字》、《学加法》、《学减法》、《拼音 bpm》、《英语 ABC》则是用通俗易懂的方法由浅入深、循序渐进地使孩子们掌握入学前的基本知识，为顺利进入小学学习奠定良好的基础。

本套丛书的目标就是通过美丽的图画、趣味活泼的游戏，引发孩子们的学习兴趣，培养孩子的比较能力、分辨能力和组合能力，同时也使父母们获得更多、更有趣的教育方法，让孩子们能在快乐中学习，在学习中感受快乐。

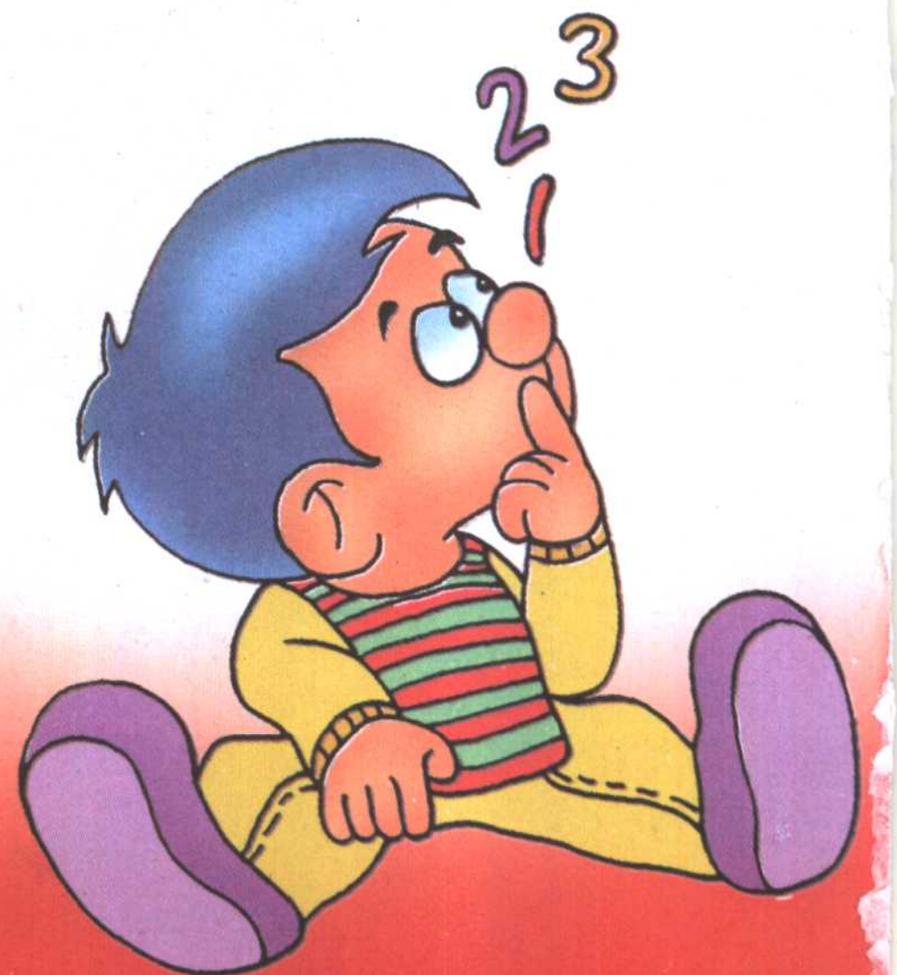

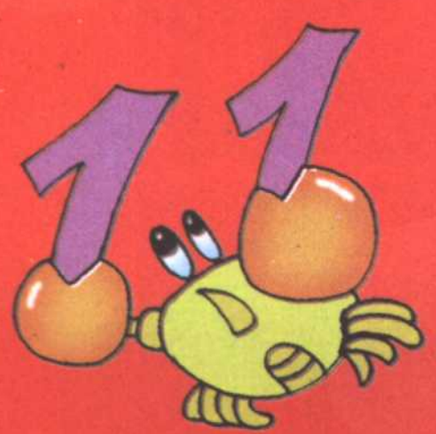

BA MA MA HAI ZI DE BA SI GUAN XIN

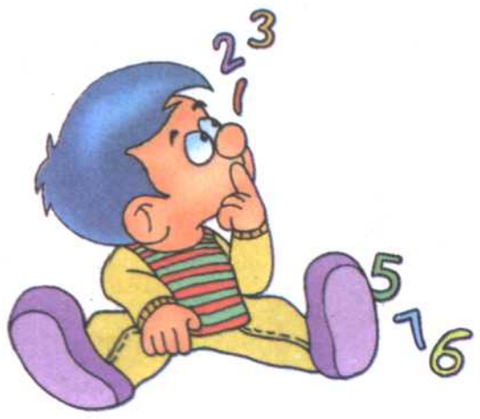

wǒ huì shǔ yī èr sān

我会数123

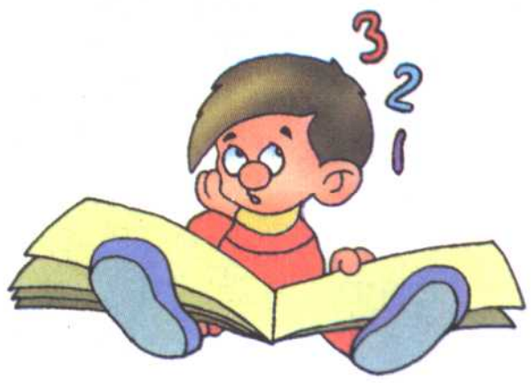

我和妈妈一起数数，从1数到10。

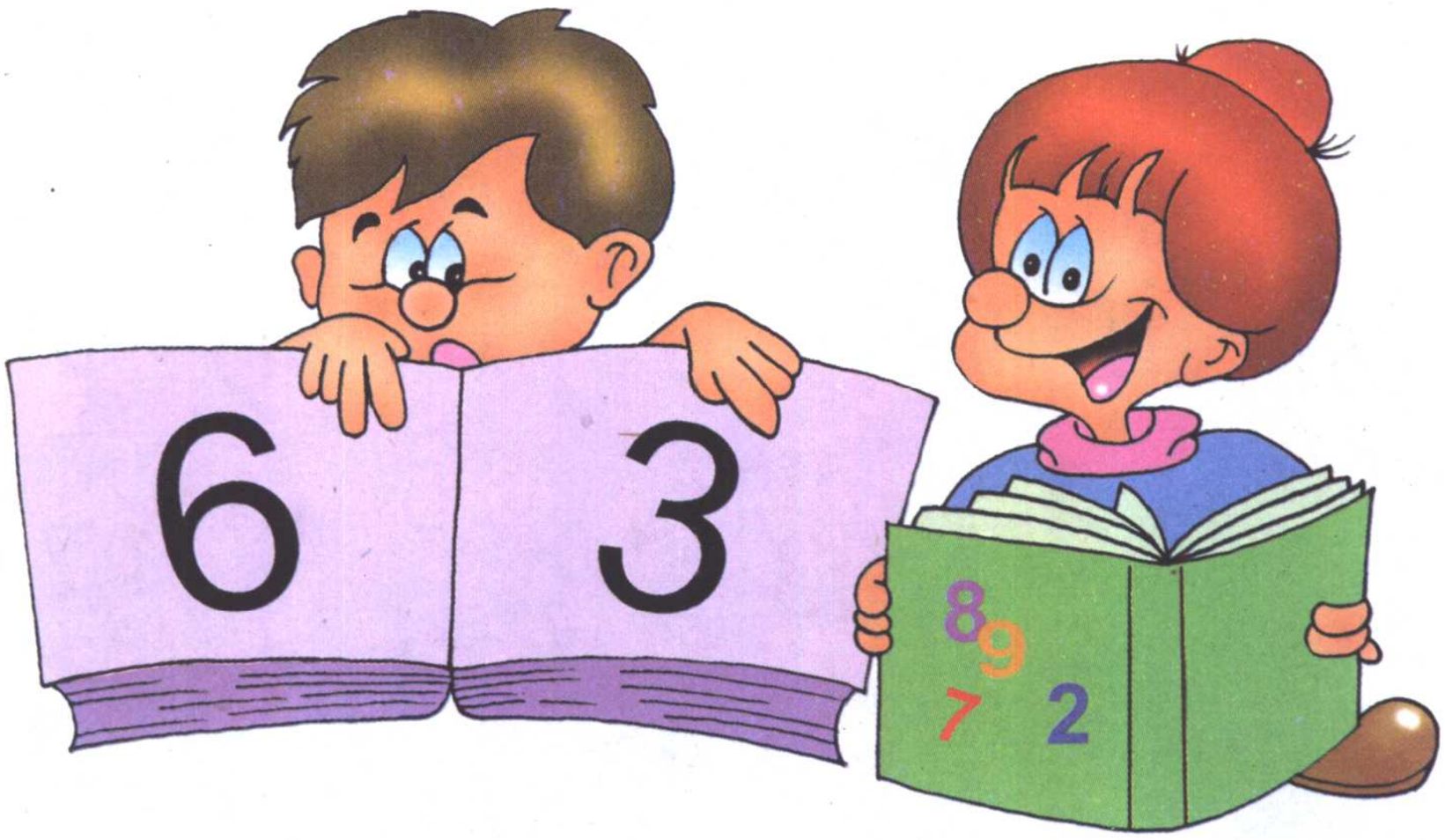

1 2 3 4 5 6 7 8 9 10

要求：快速、流利、准确而有节奏地数数，一气呵成，如果中间出错或停顿要从头再来一遍。
建议：孩子每数一遍，家长都要计时，数得准确要及时夸奖。

试读结束：需要全本请在线购买： www.ertongbook.com

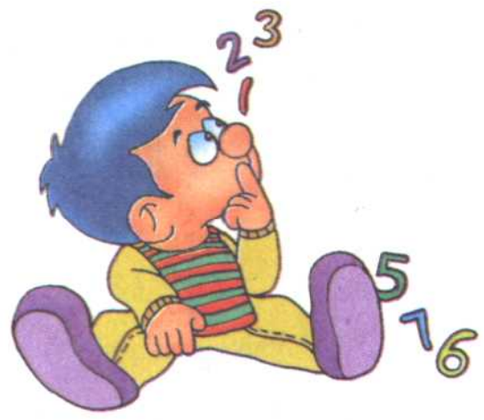

wǒ huì shǔ yī èr sān

我会数123

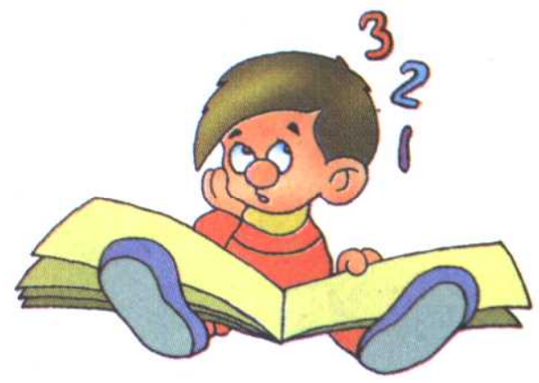

和小朋友比赛，看谁数数快。从1数到30。

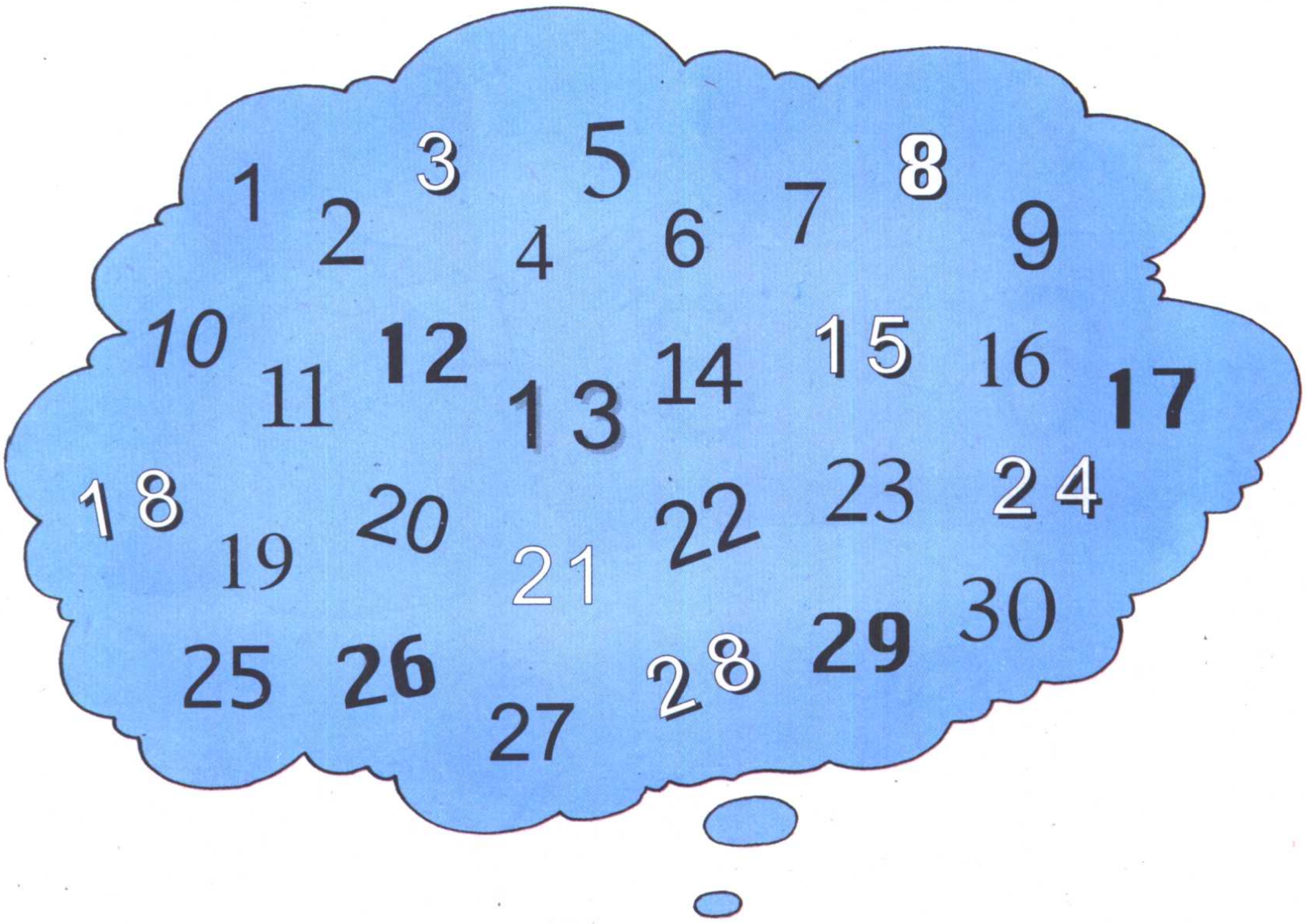

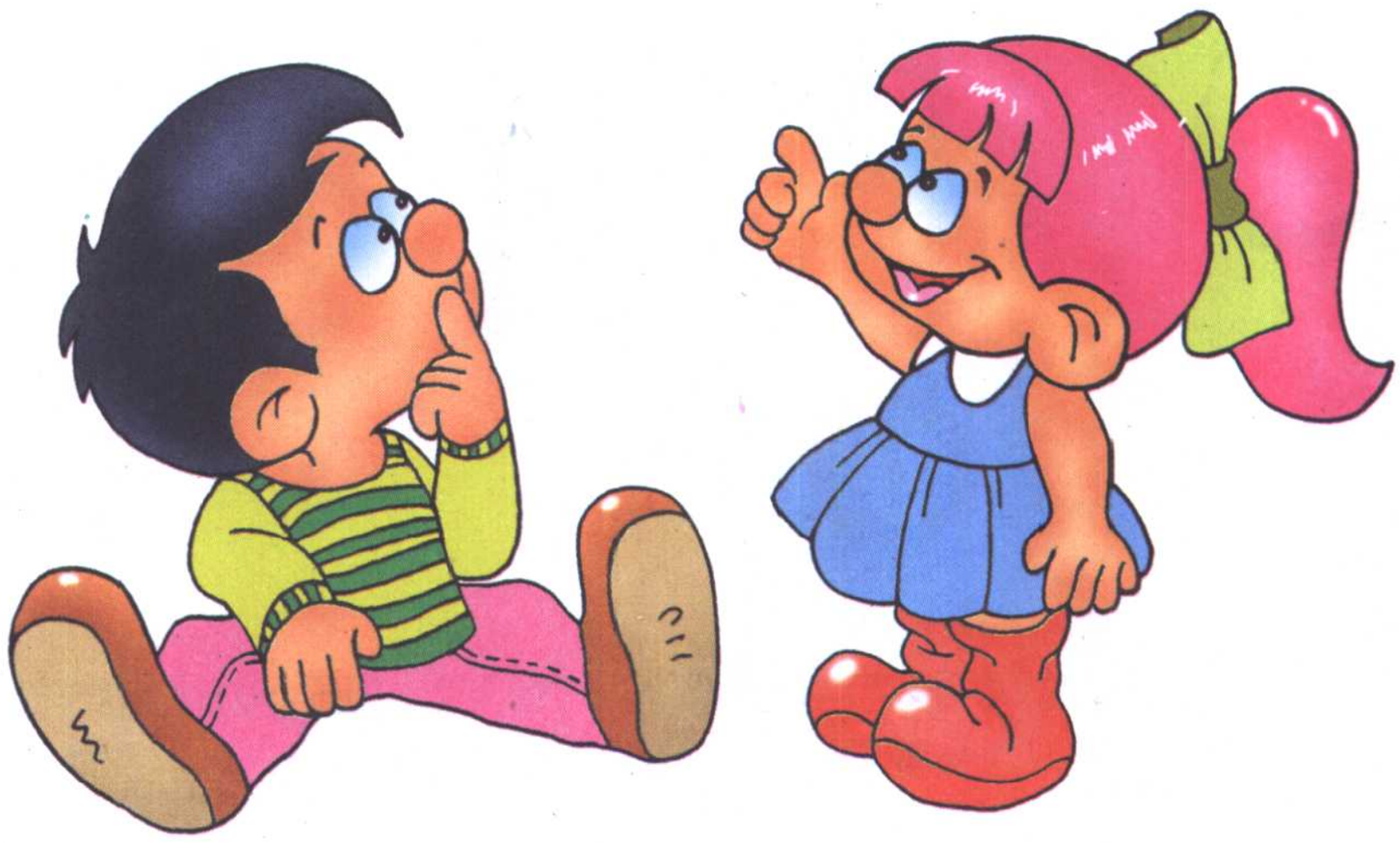

如果能在10秒钟内数完，是一个相当不错的成绩，值得表扬。

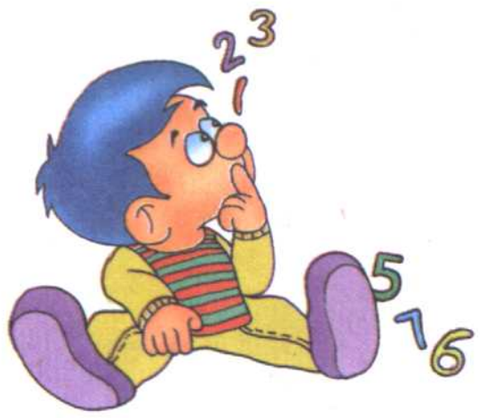

wǒ huì shǔ yī èr sān

我会数123

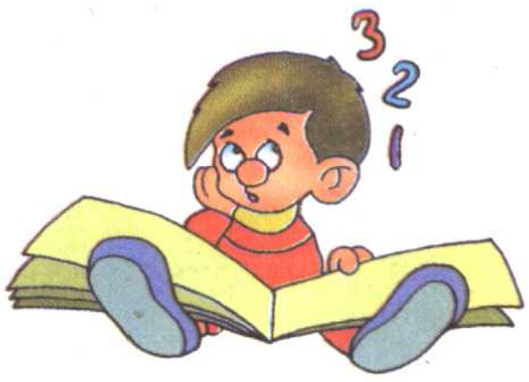

点物数数：指着图中的小鸭子，有顺序地数数。

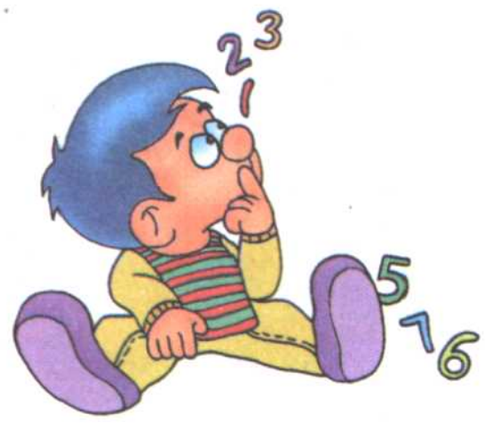

wǒ huì shǔ yī èr sān

我会数123

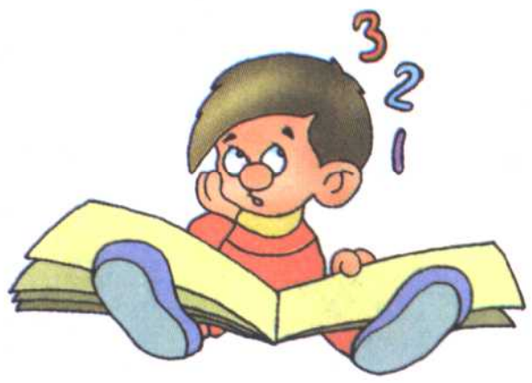

点物数数：指着图中的苹果，有顺序地数数。

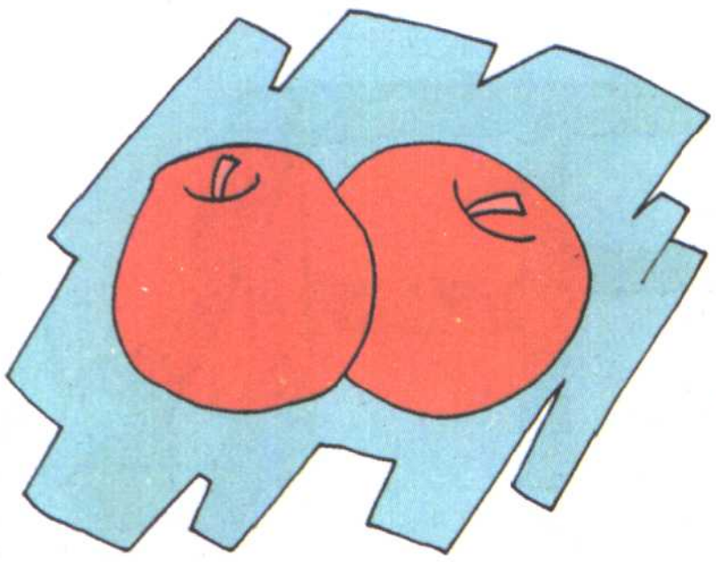

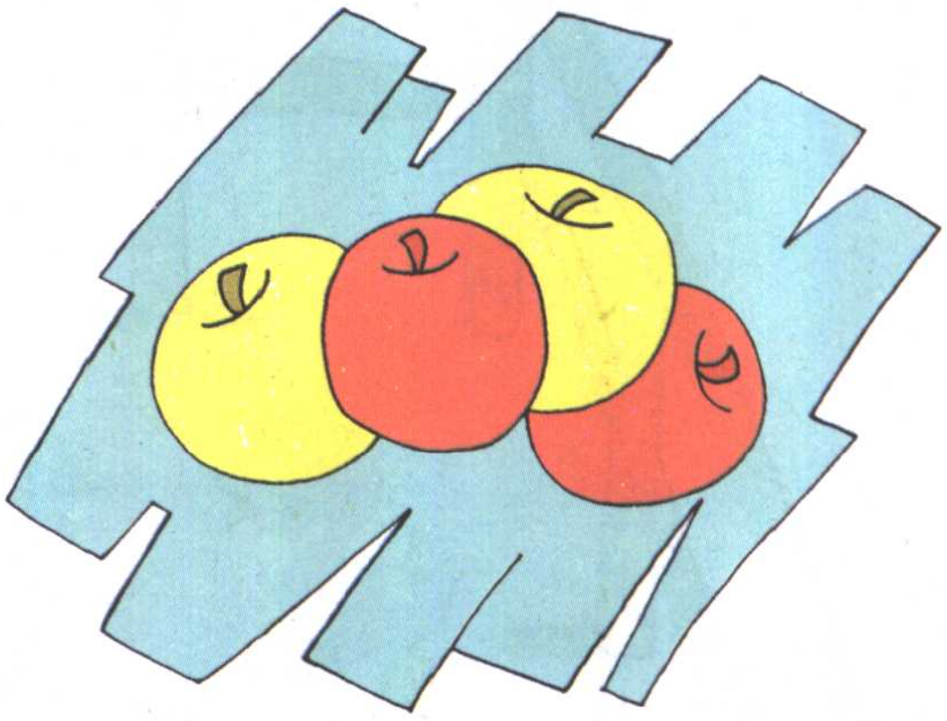

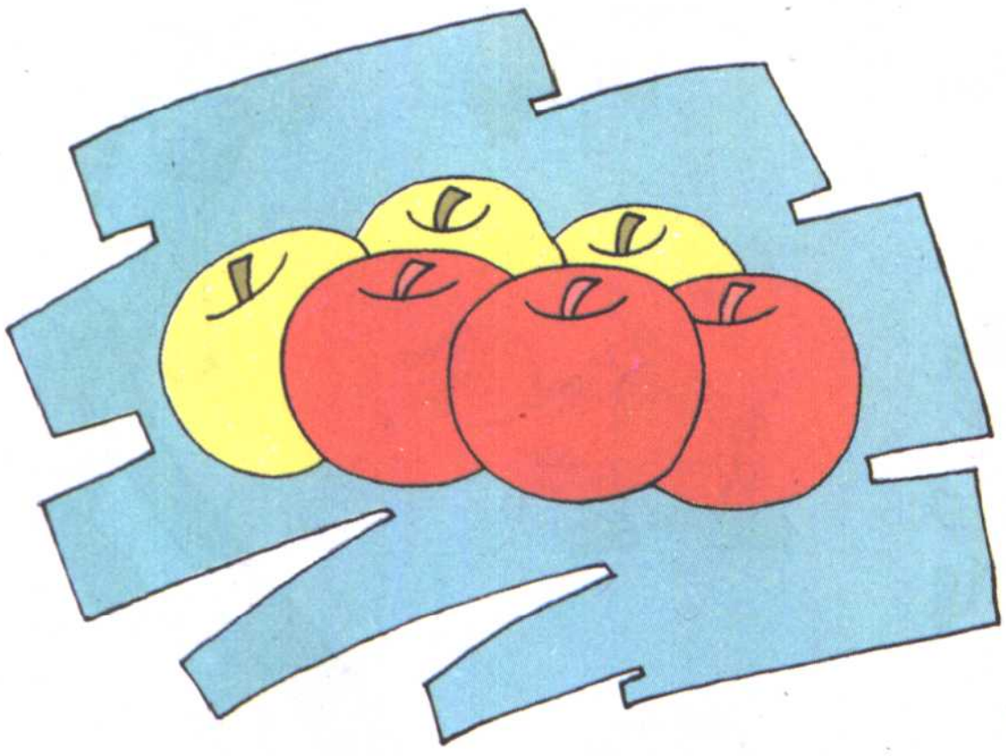

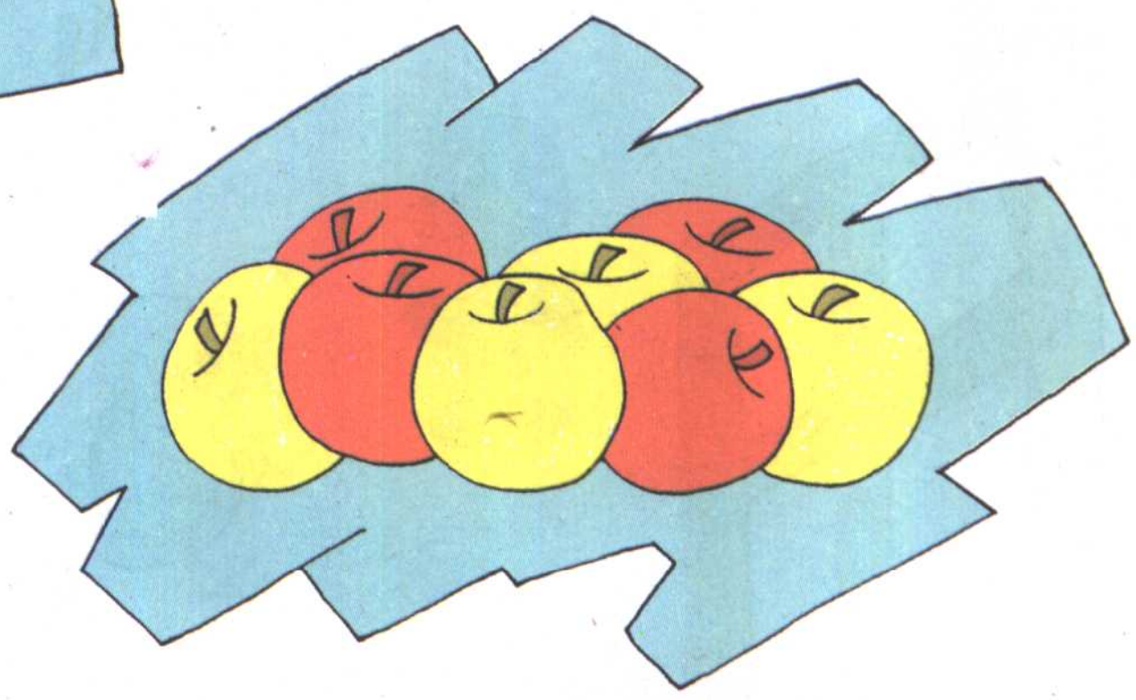

先把20只苹果数一遍，再分组数，家长要有意识地强调每组苹果数量递增的情况。

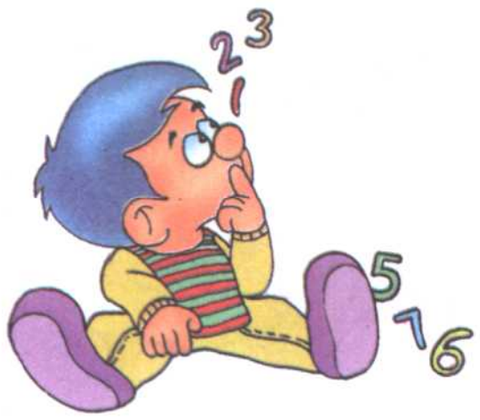

wǒ huì shǔ yī èr sān

我会数123

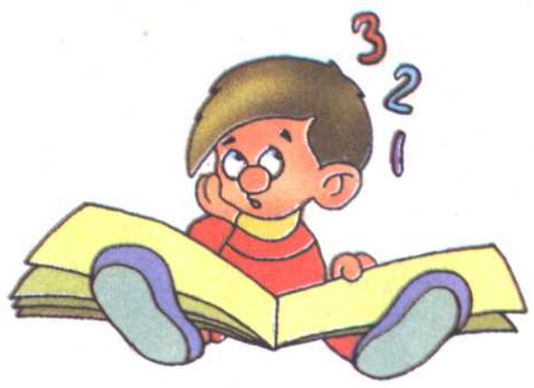

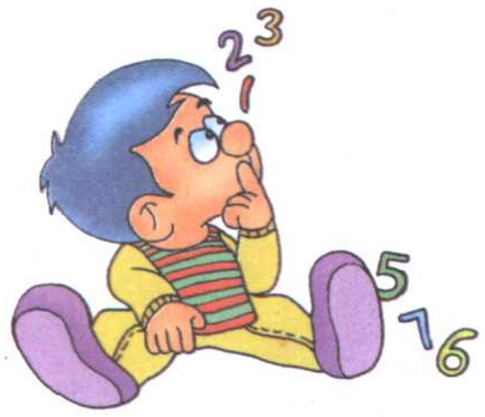

数一数图中有几只鸟？几棵树？几只小鹿？

wǒ huì shǔ yī èr sān

我会数123

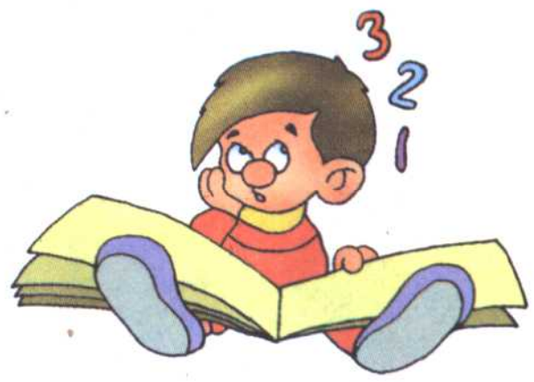

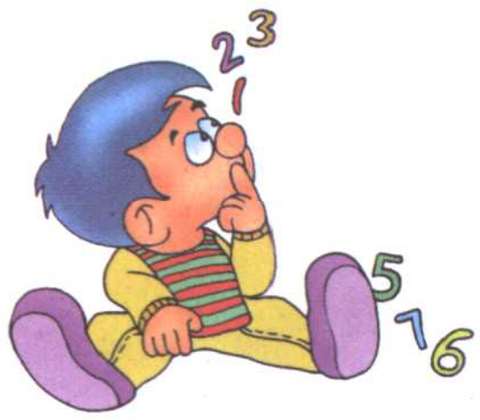

数一数图中有几朵花？

2　　5

6　　4

wǒ huì shǔ yī èr sān

我会数123

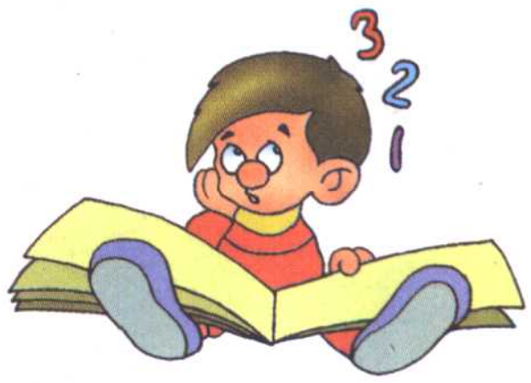

数一数桌上有几个苹果？

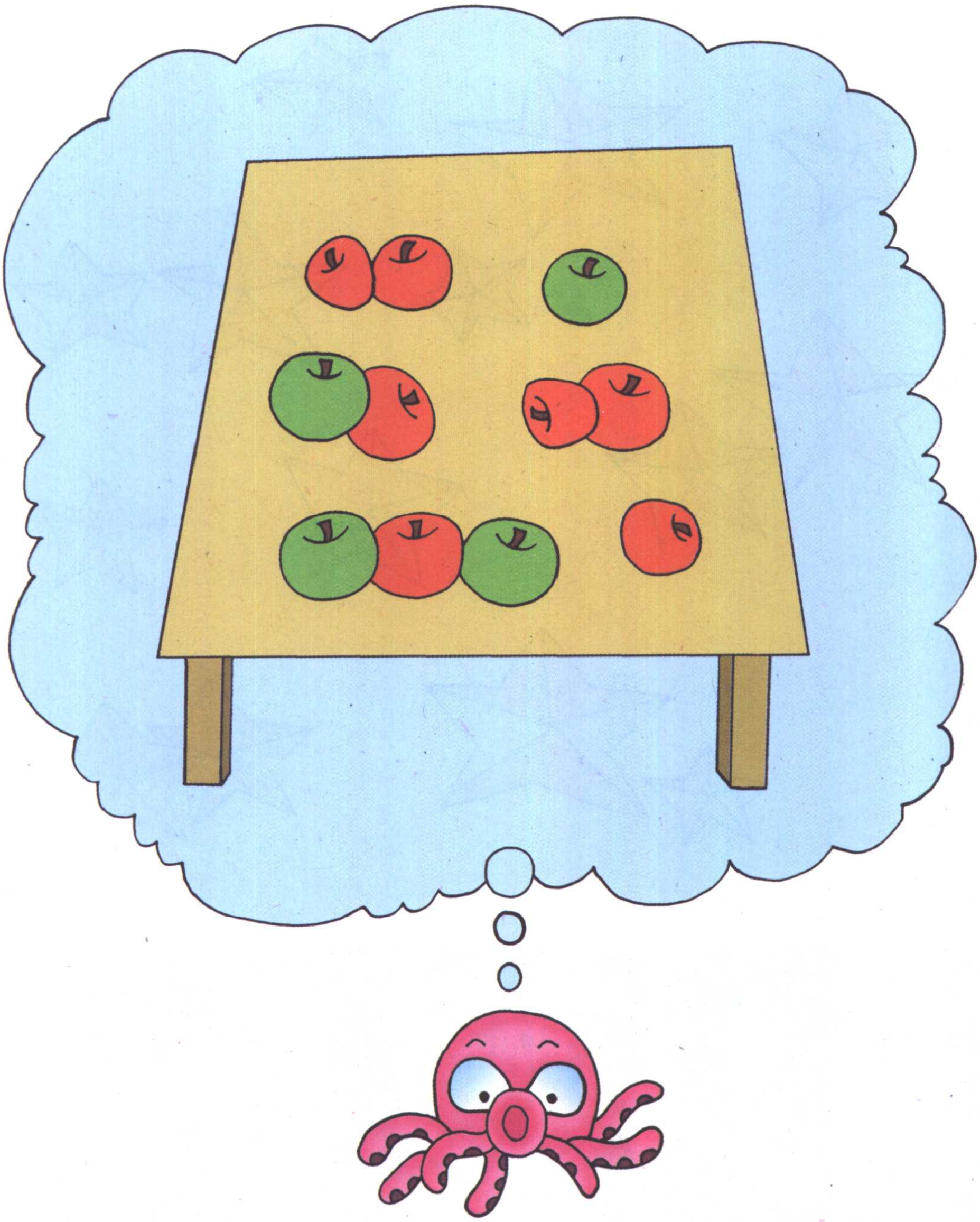

试读结束：需要全本请在线购买： www.ertongbook.com

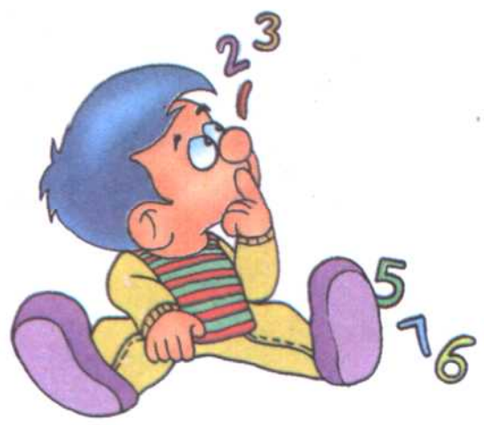

wǒ huì shǔ yī èr sān

我会数123

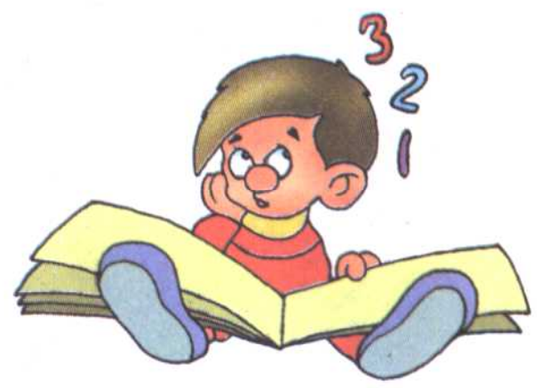

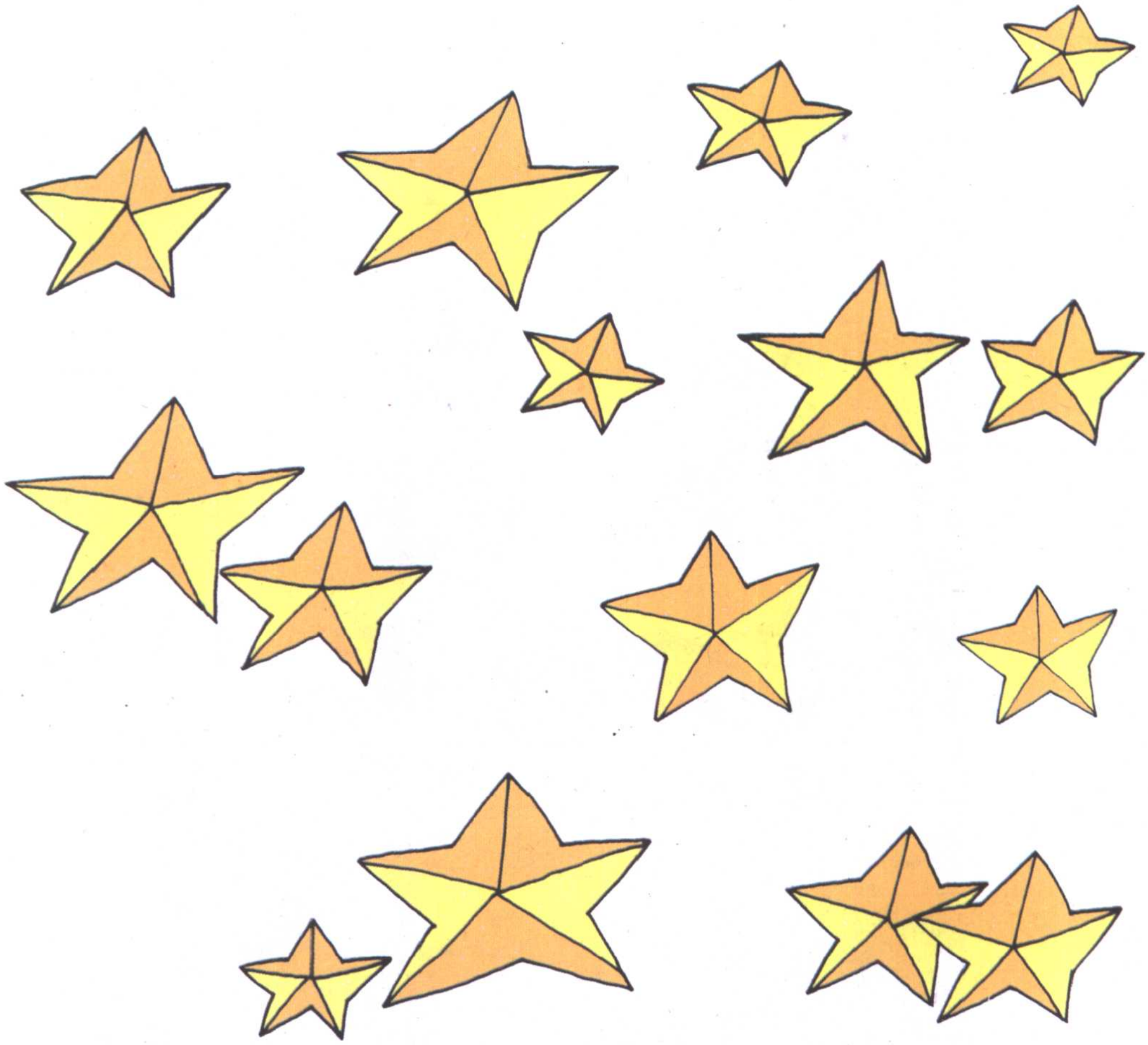

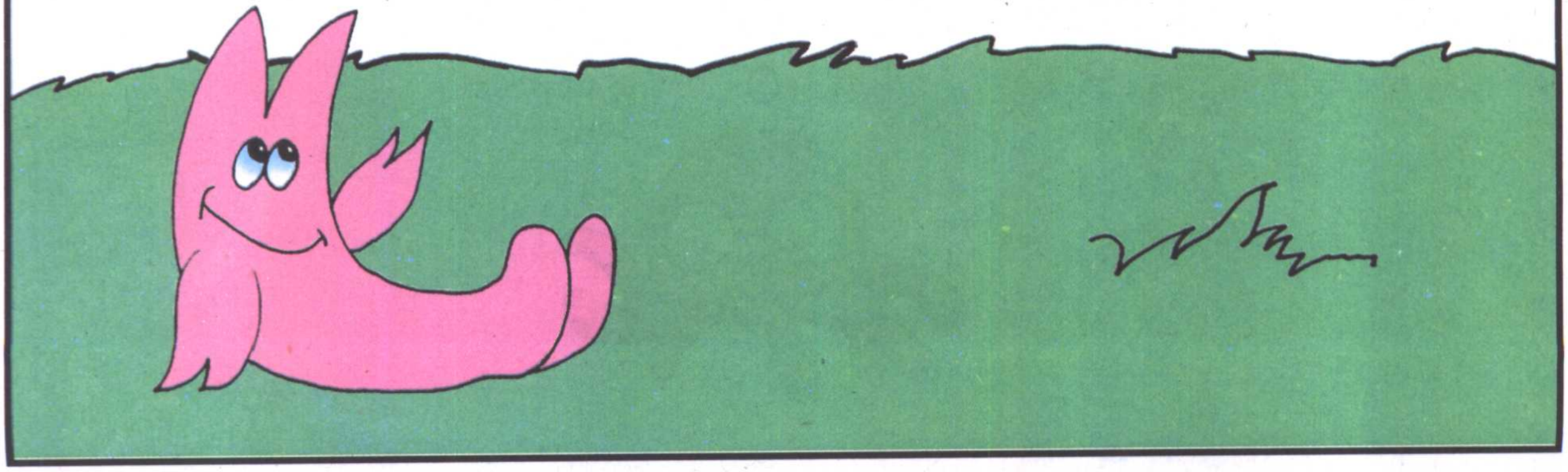

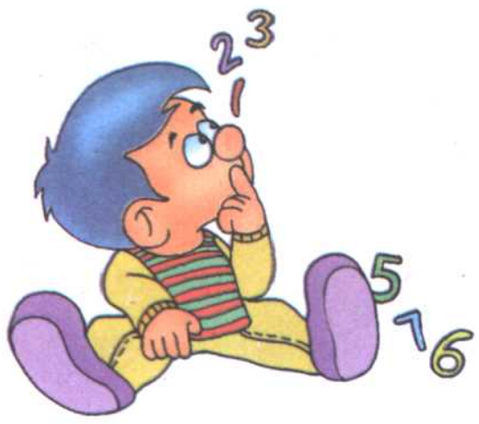

数一数天上的星星有几颗？

wǒ huì shǔ yī èr sān

我会数123

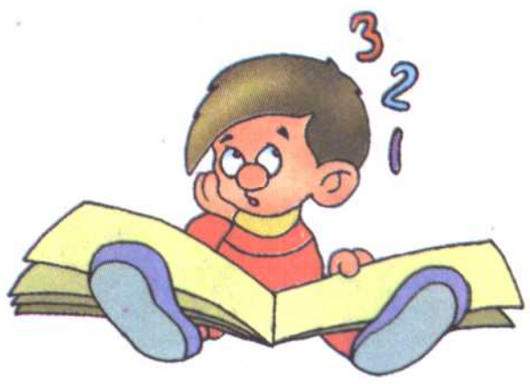

数一数图上画了多少朵花？有几种不同的花？每一种各有多少朵。

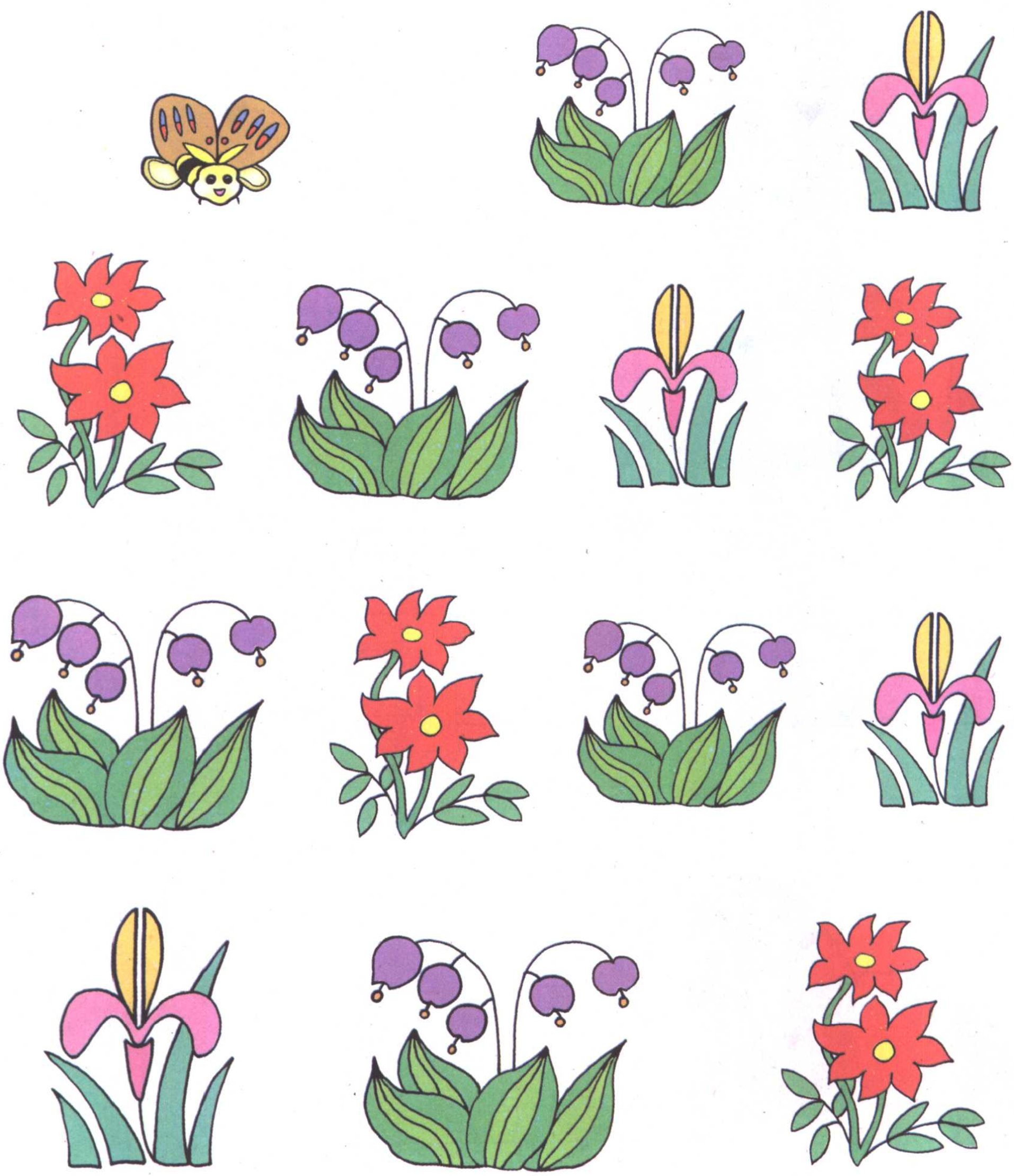

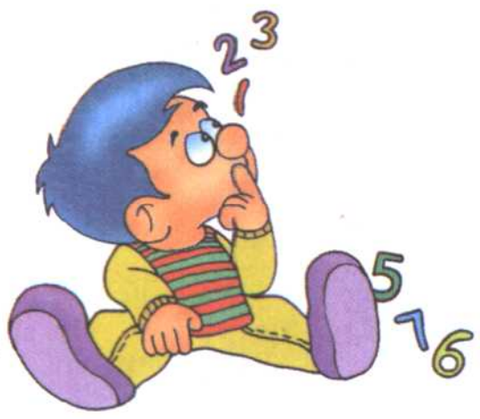

wǒ huì shǔ yī èr sān

我会数123

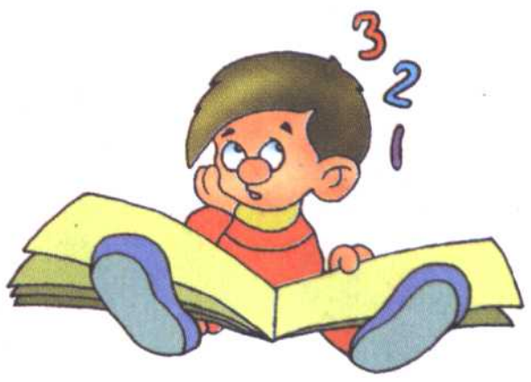

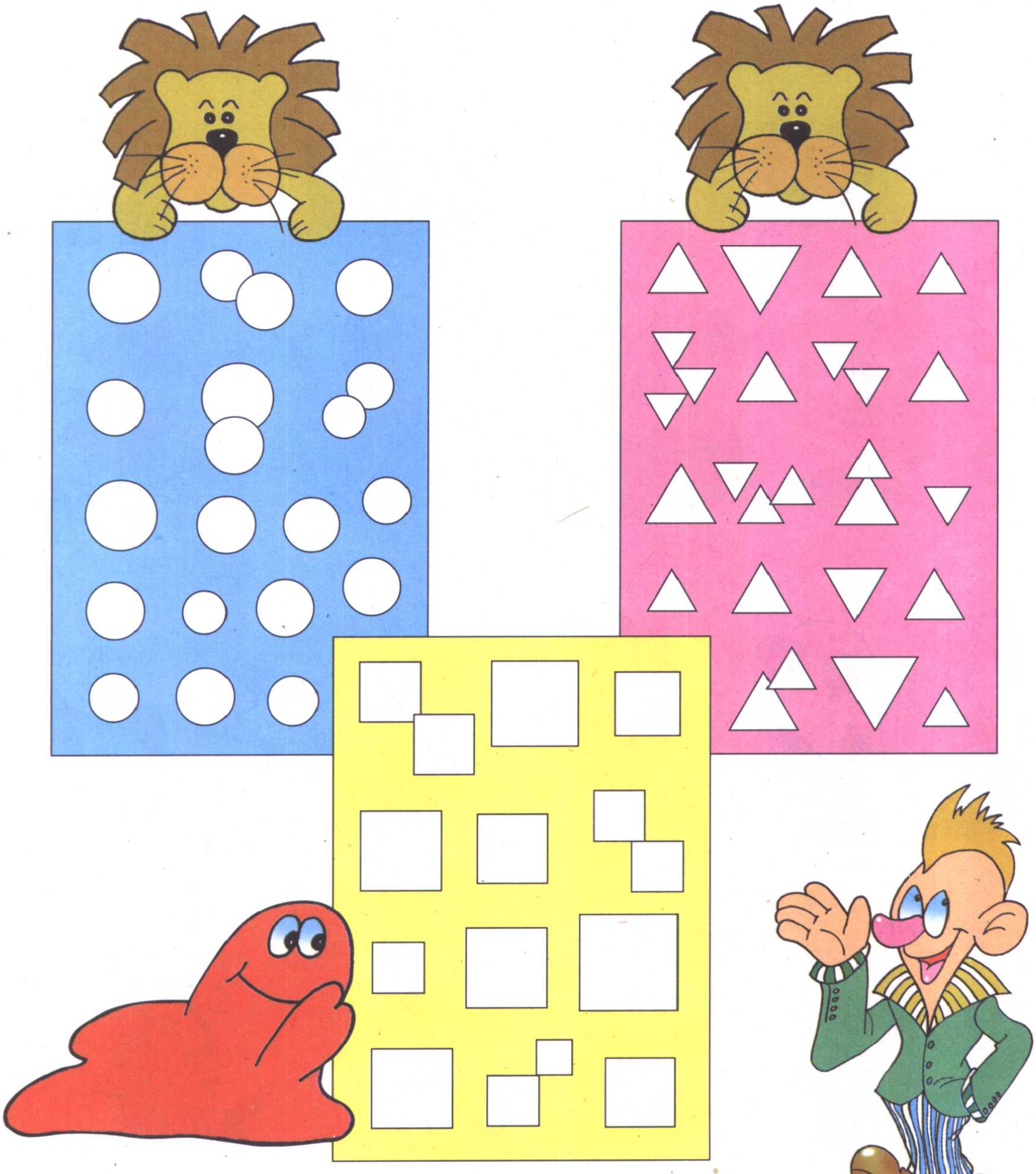

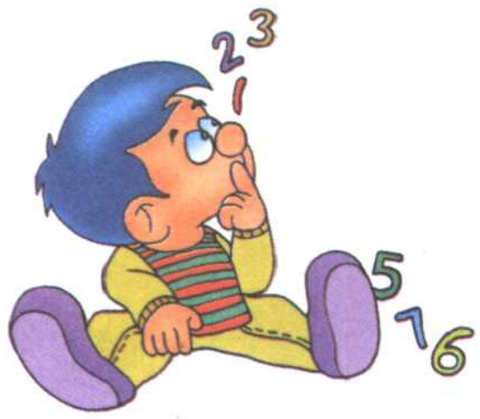

数一数三组图中的三角形、圆形、正方形各有多少？

wǒ huì shǔ yī èr sān

我会数123

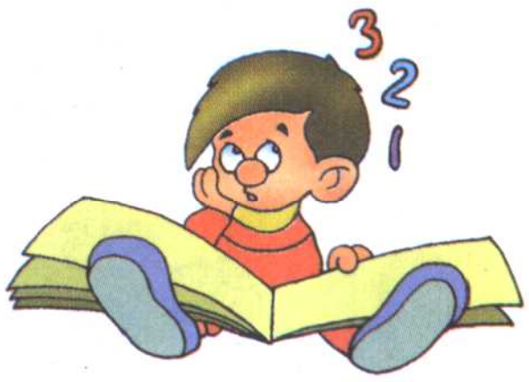

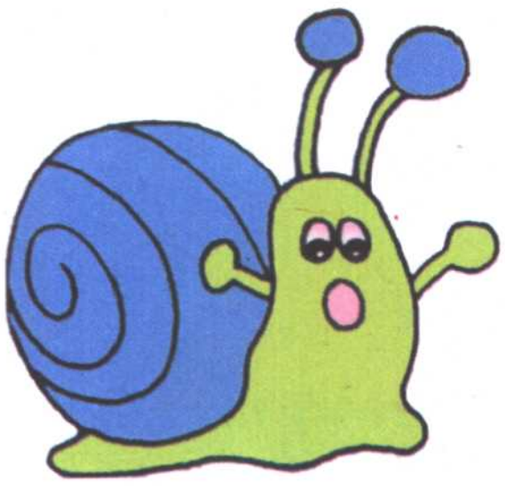

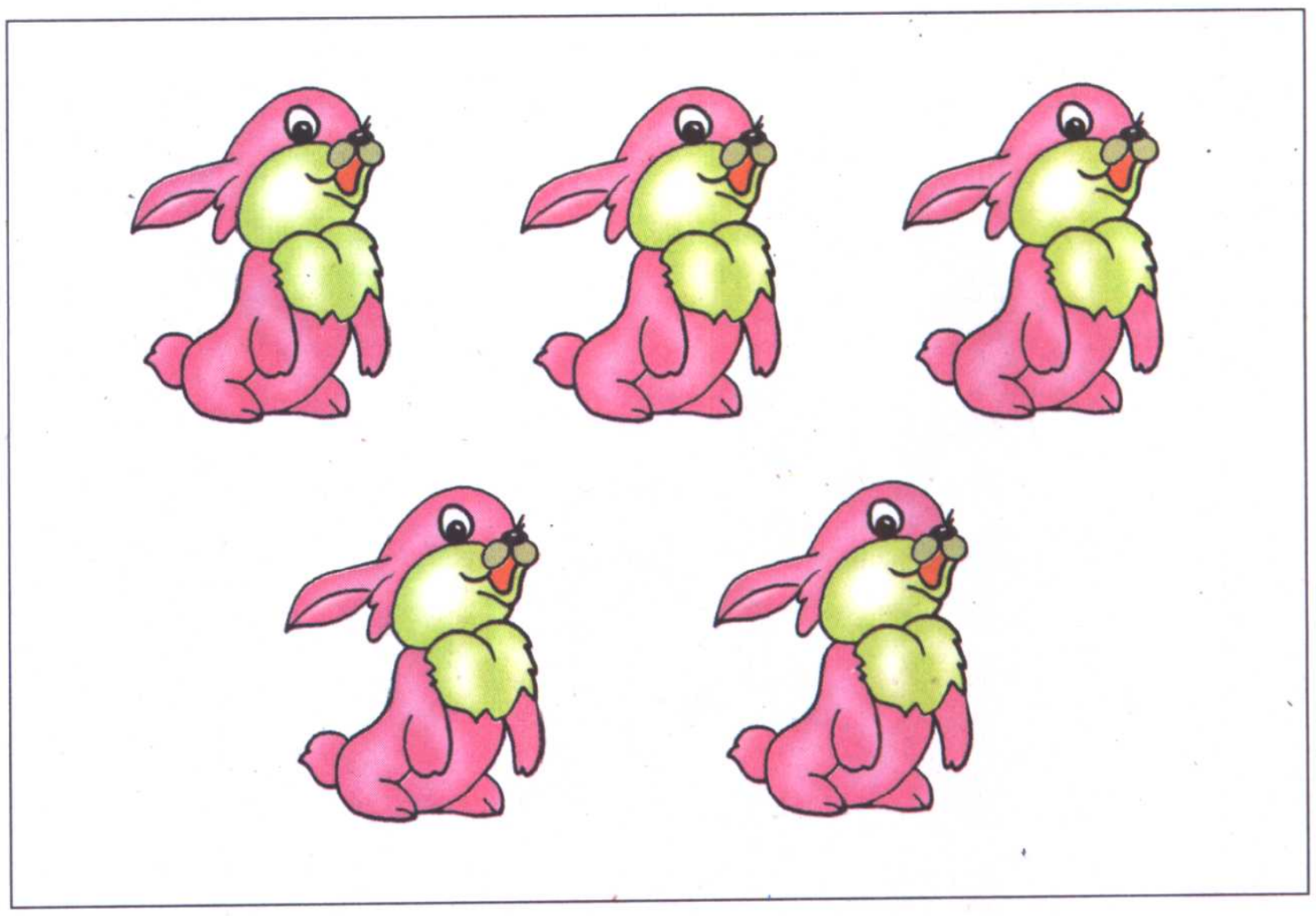

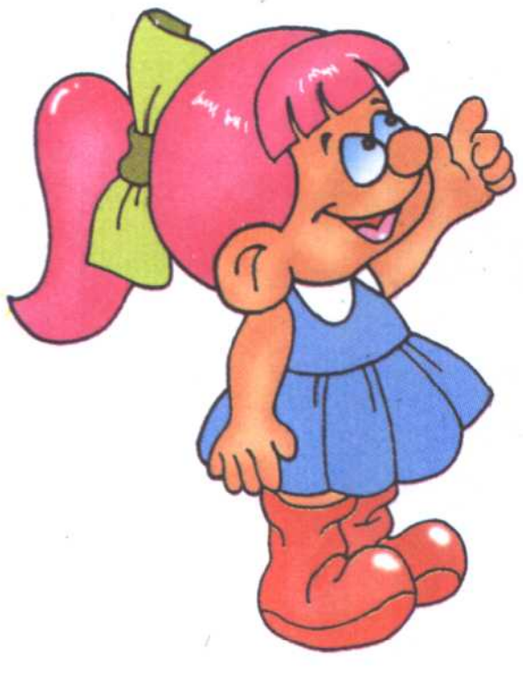

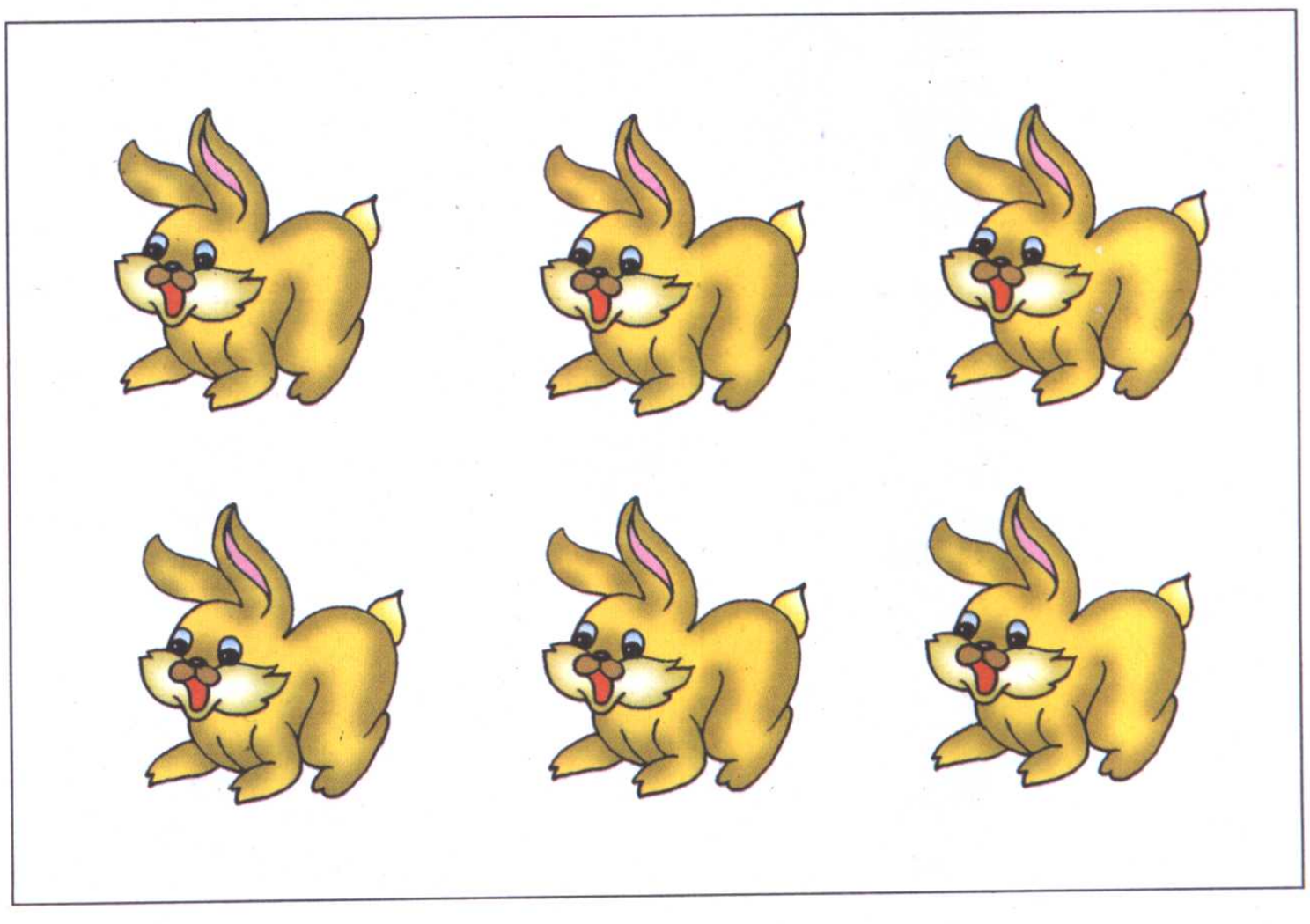

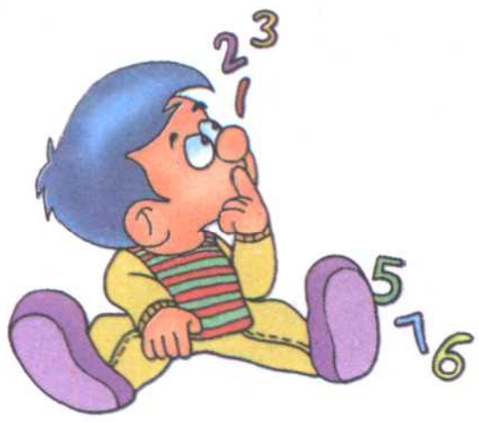

在5秒钟内数出两个图中各有几只小兔子。数对了吗?

wǒ huì shǔ yī èr sān

我会数123

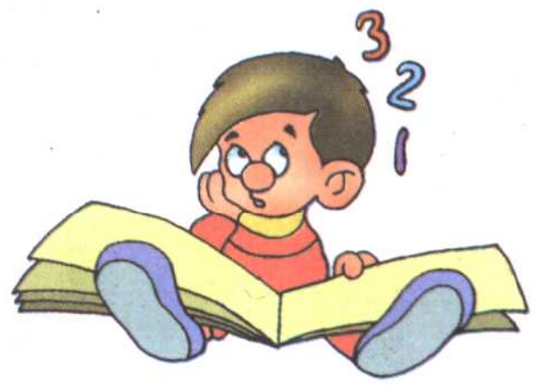

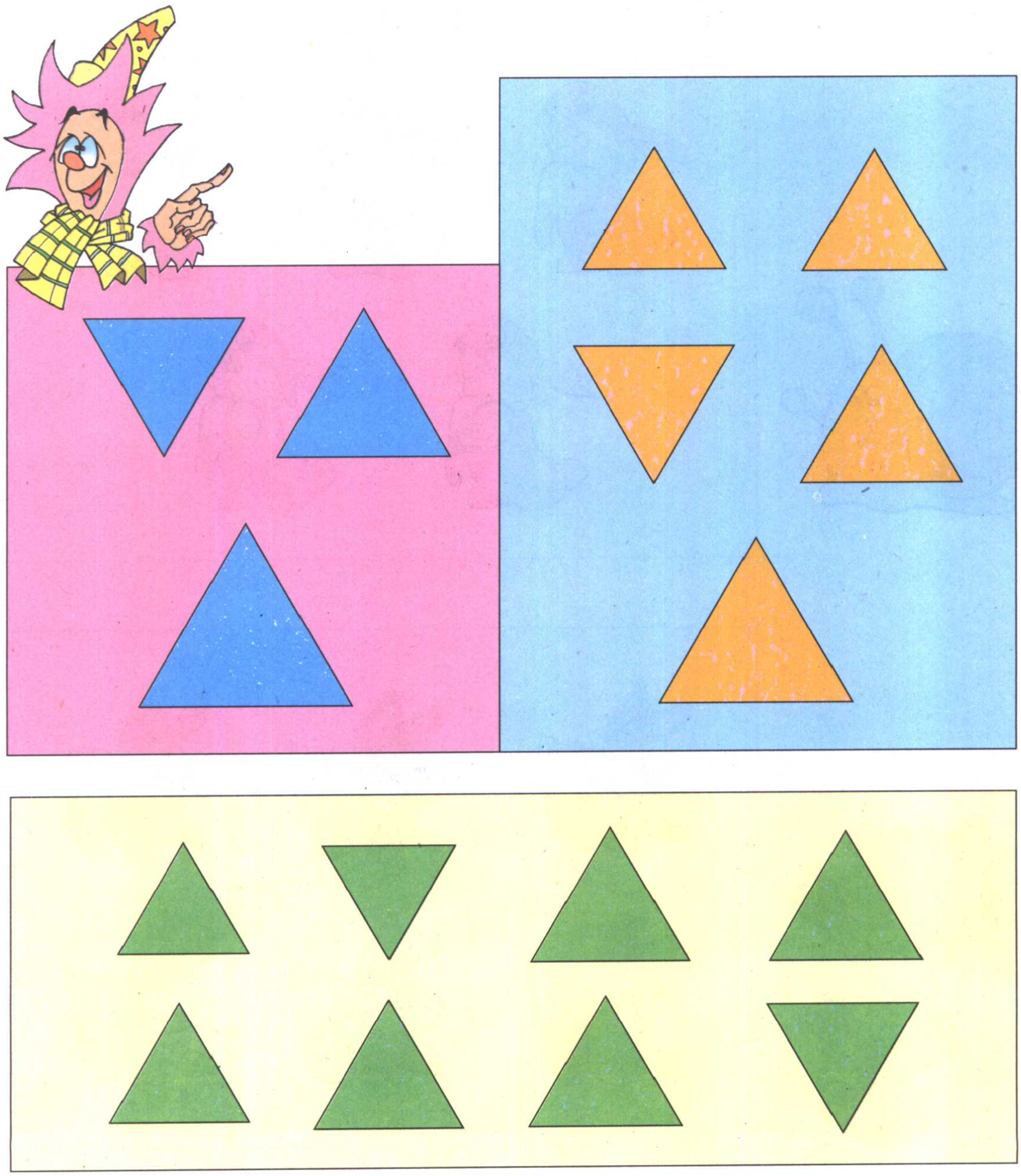

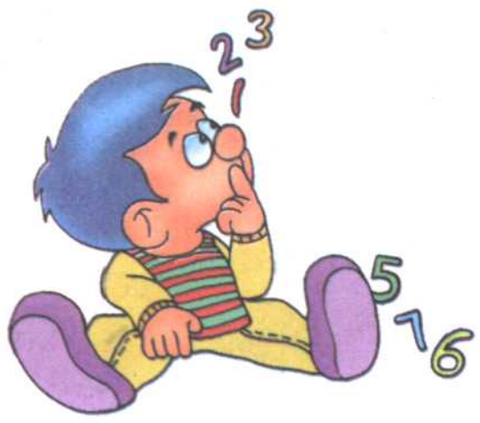

在5秒钟内数出三个图上的三角形各有几个。数对了吗？

wǒ huì shǔ yī èr sān

我会数123

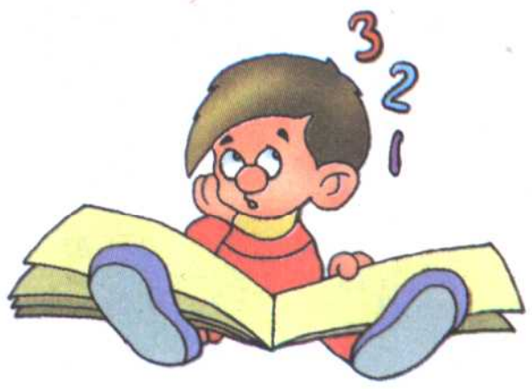

小象的前面有几只香蕉？在小兔子的旁边放上同样多的胡萝卜。

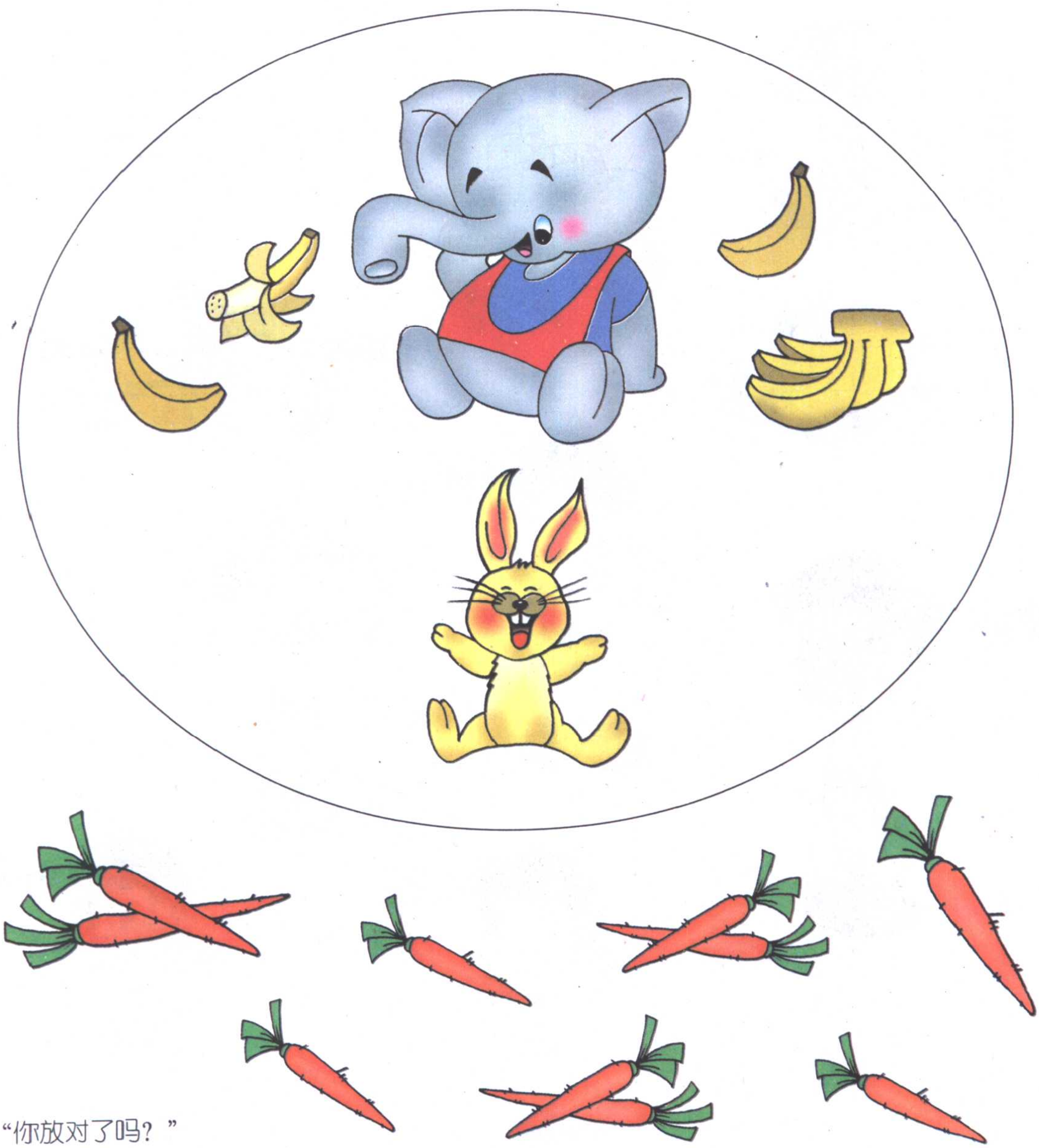

“你放对了吗？”

试读结束：需要全本请在线购买： www.ertongbook.com